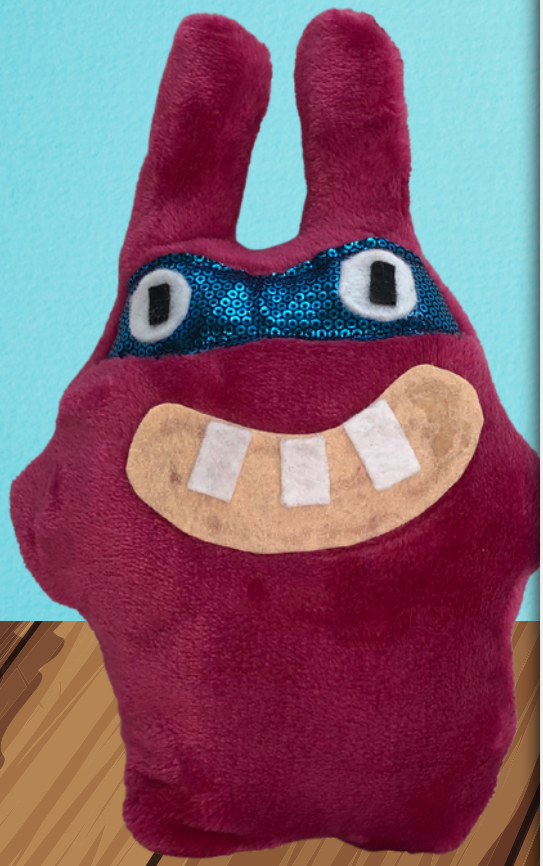

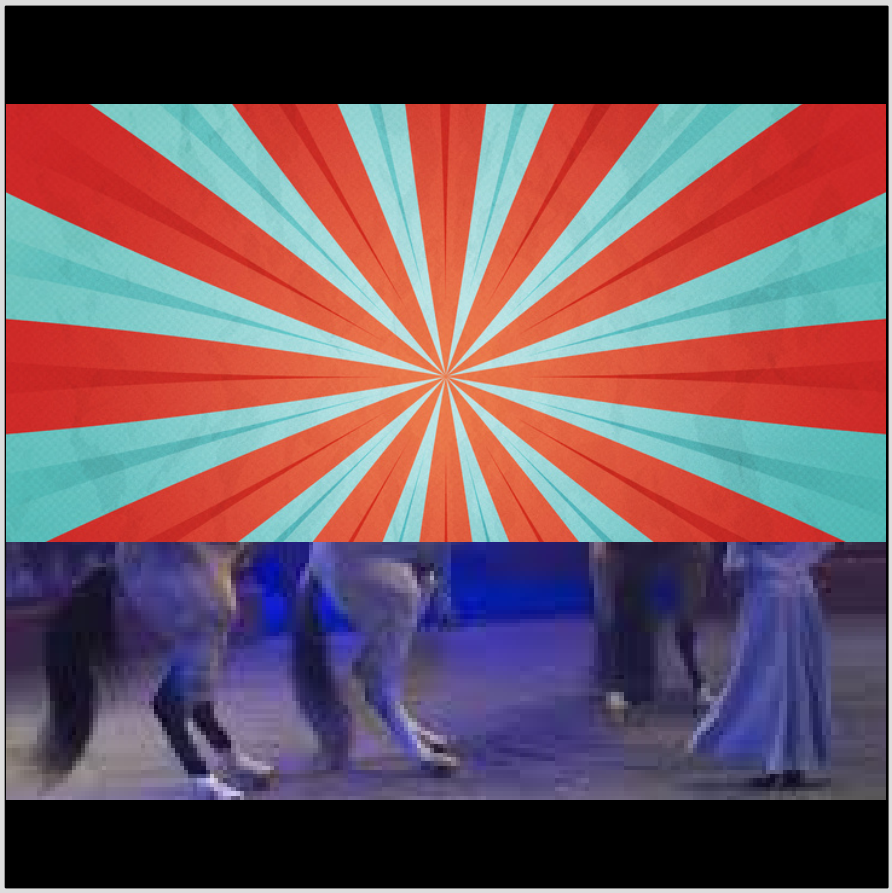

Super Lapin est allé au cirque, combien a-t-il vu de chevaux?

Wonder Maîtresse

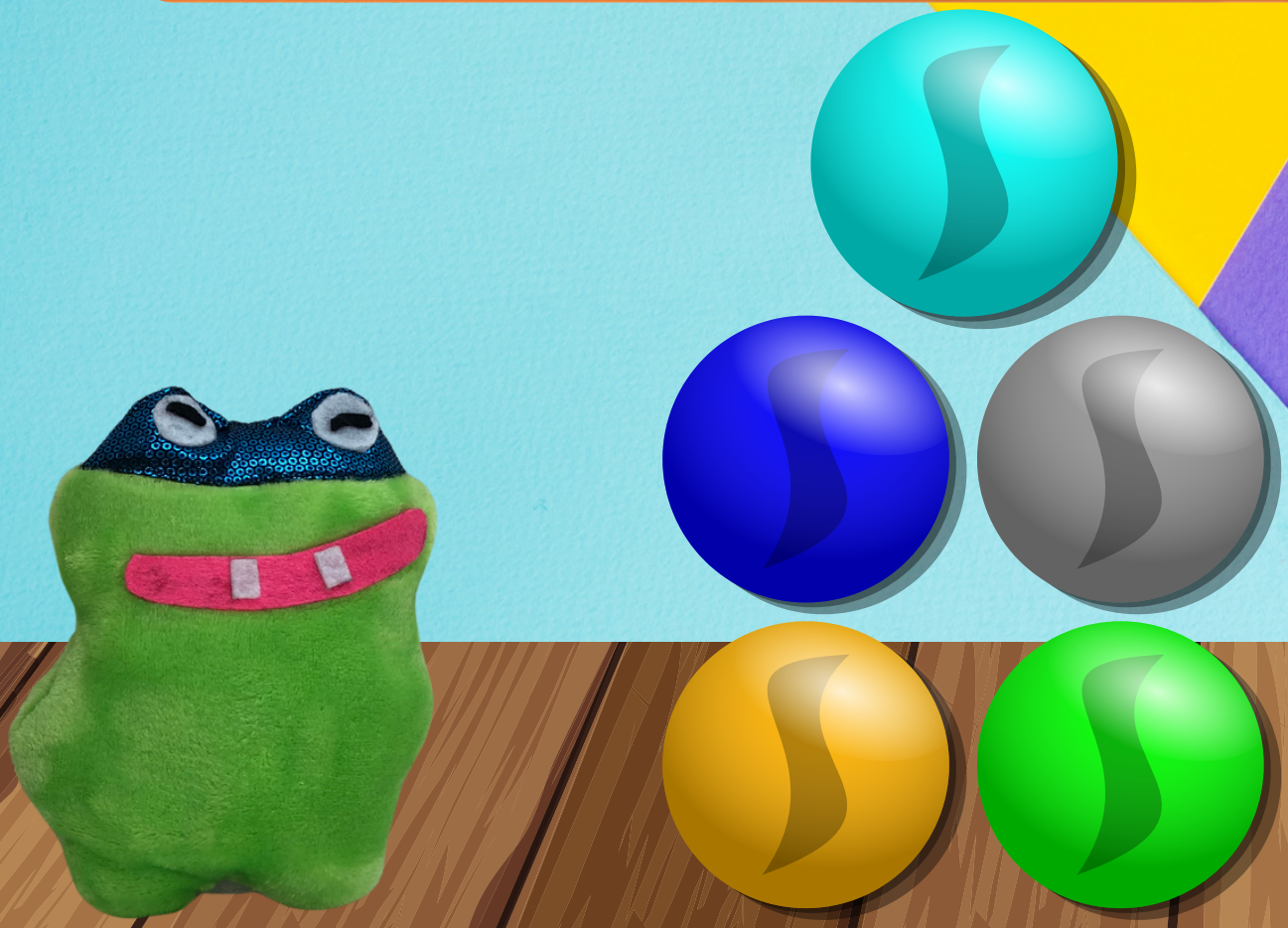

Super Grenouille a joué aux billes, elle en avait 2 au début de la partie, elle en a maintenant 5, combien en a-t-elle gagné?

Wonder Maîtresse

Super Lapin a fait un dessin avec 1 cercle, 1 carré et 4 rectangles...lequel-est-ce?

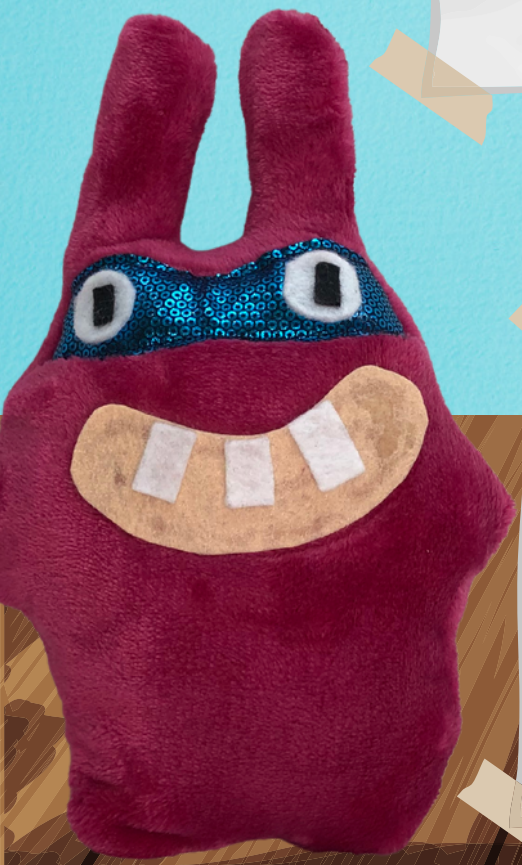

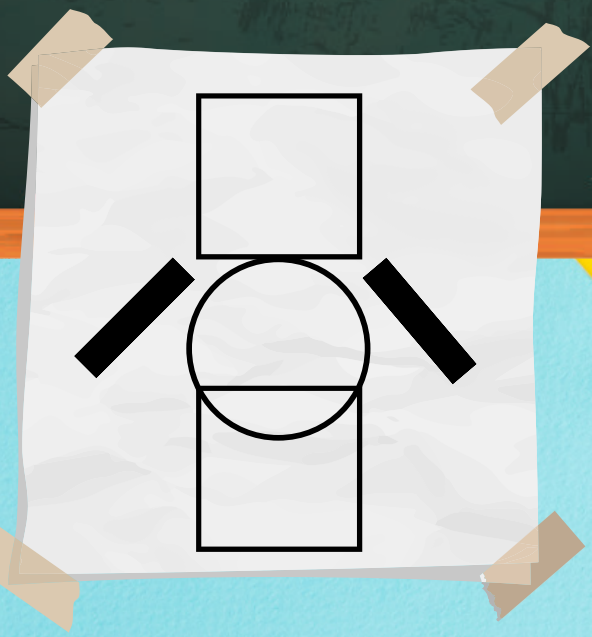

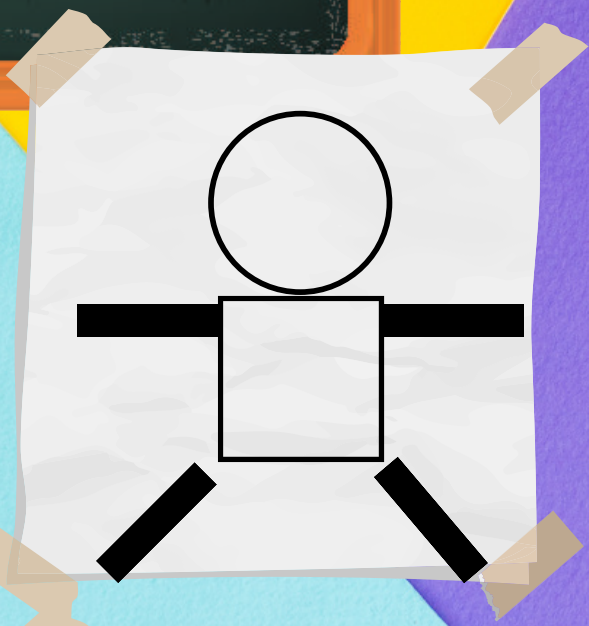

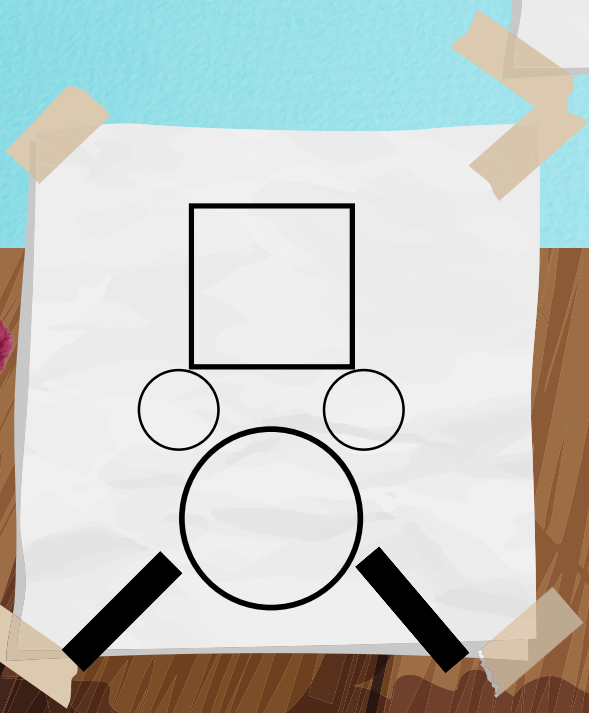

Wonder Maîtresse

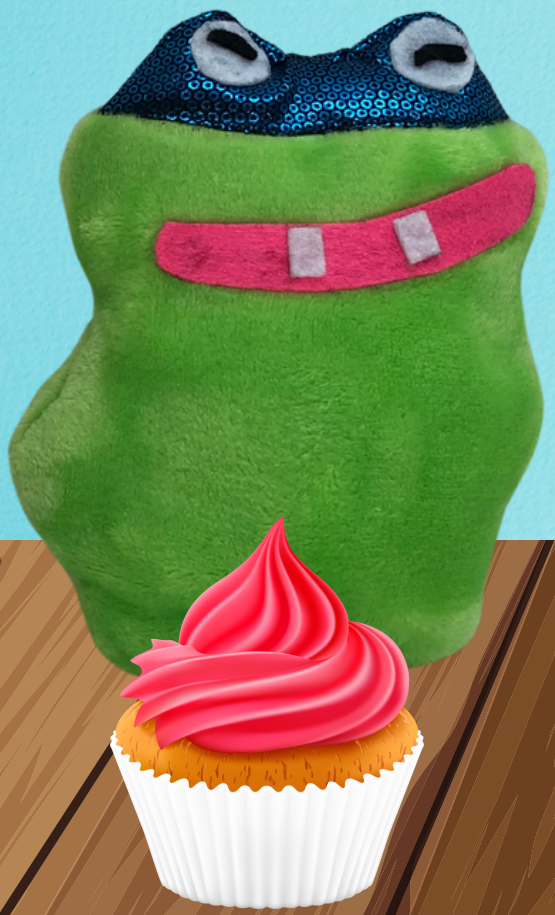

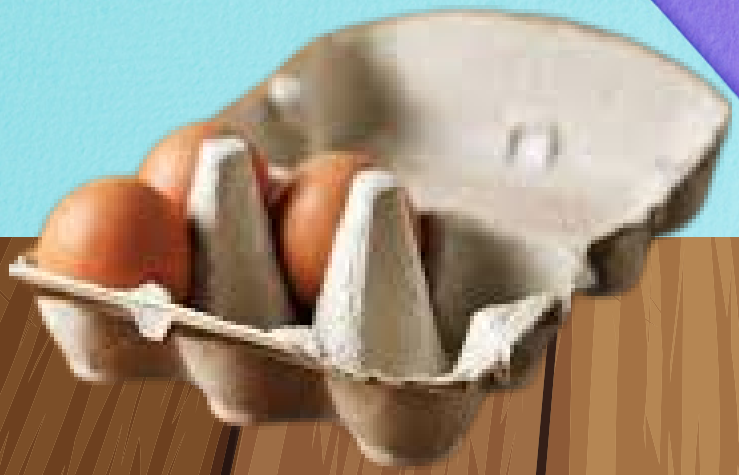

Super Grenouille a confectionné un gâteau, combien a-t-elle utilisé d'oeufs?

Wonder Maîtresse

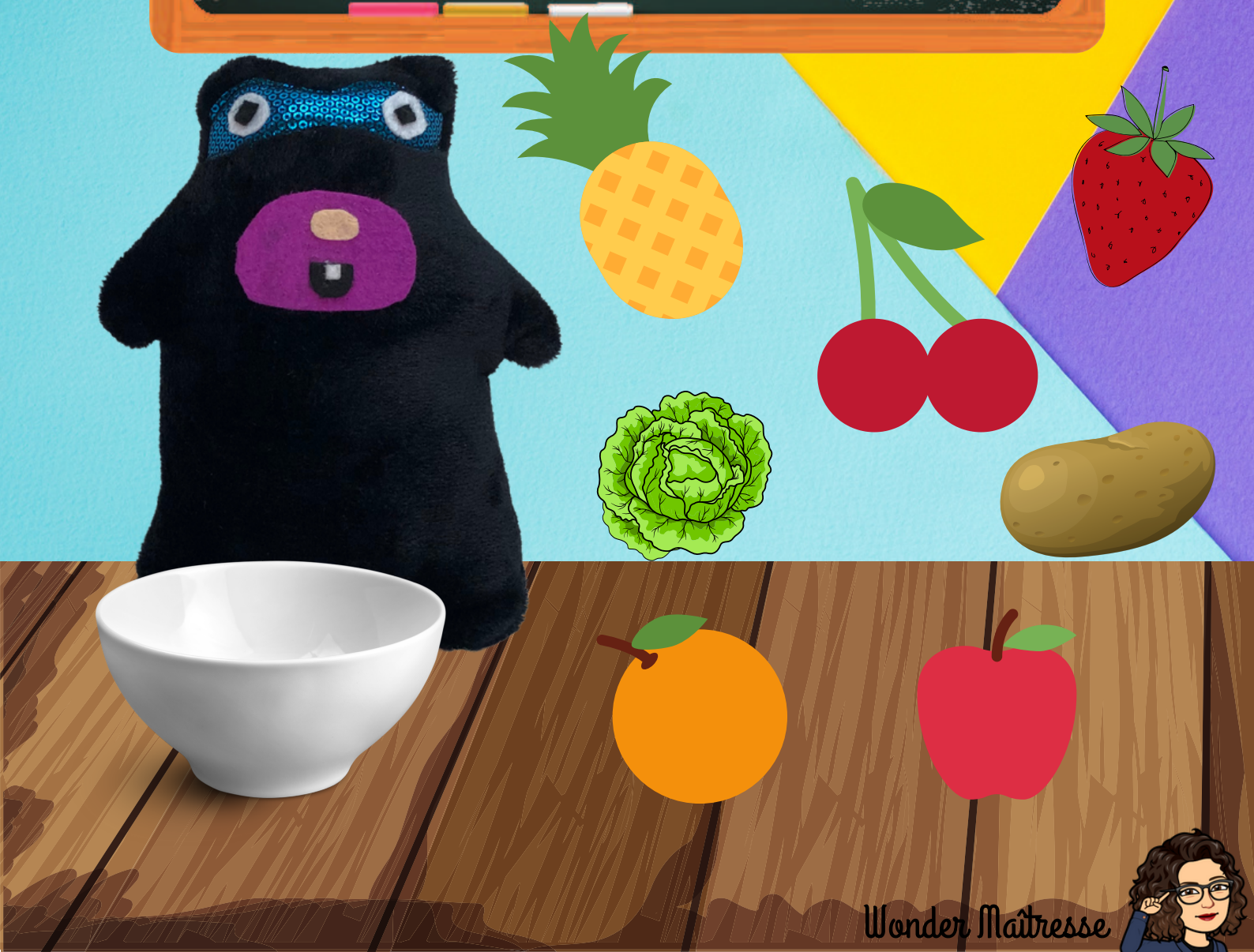

Super Ours veut préparer une salade de fruits, combien va-t-il utiliser de fruits?

Wonder Maîtresse

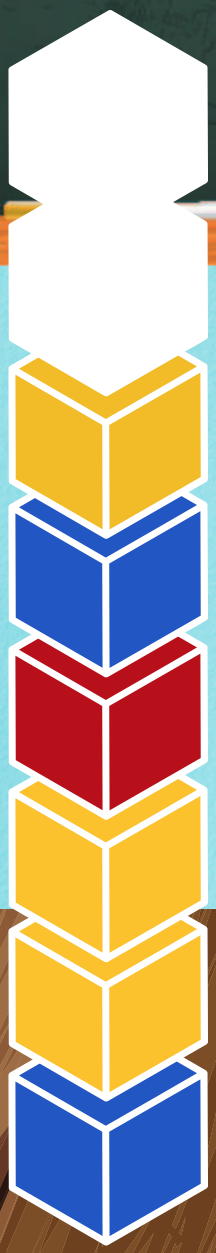

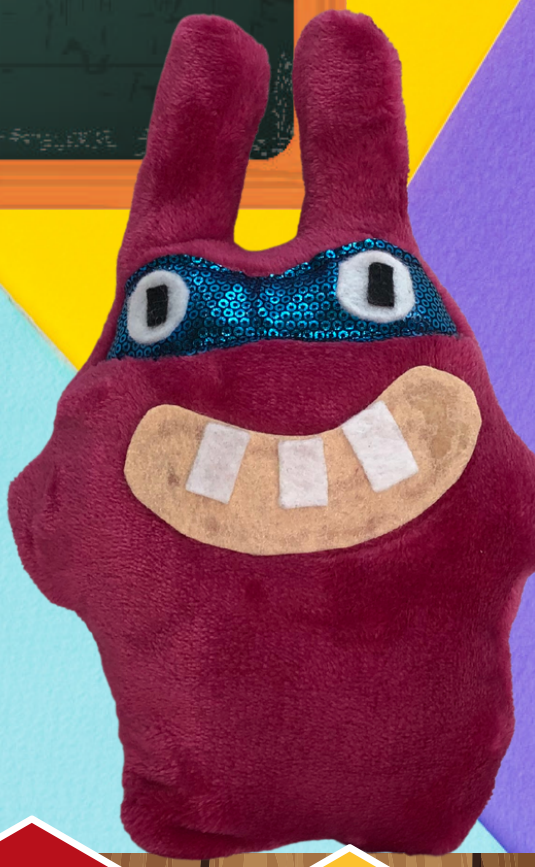

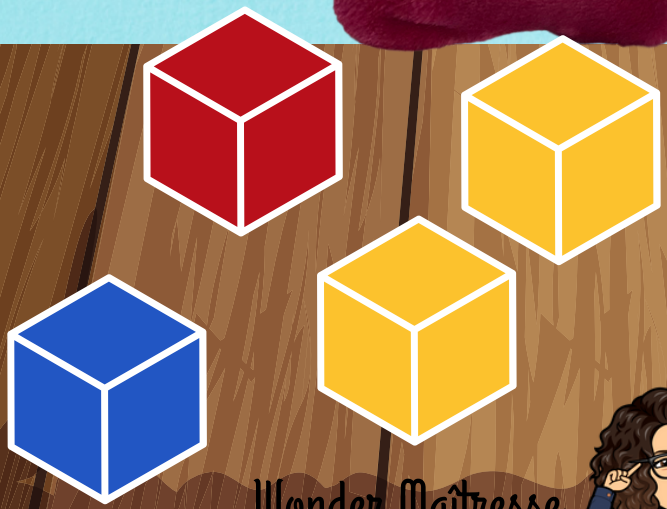

Super Lapin range ses cubes, aide-le à continuer le rythme.

Wonder Maîtresse

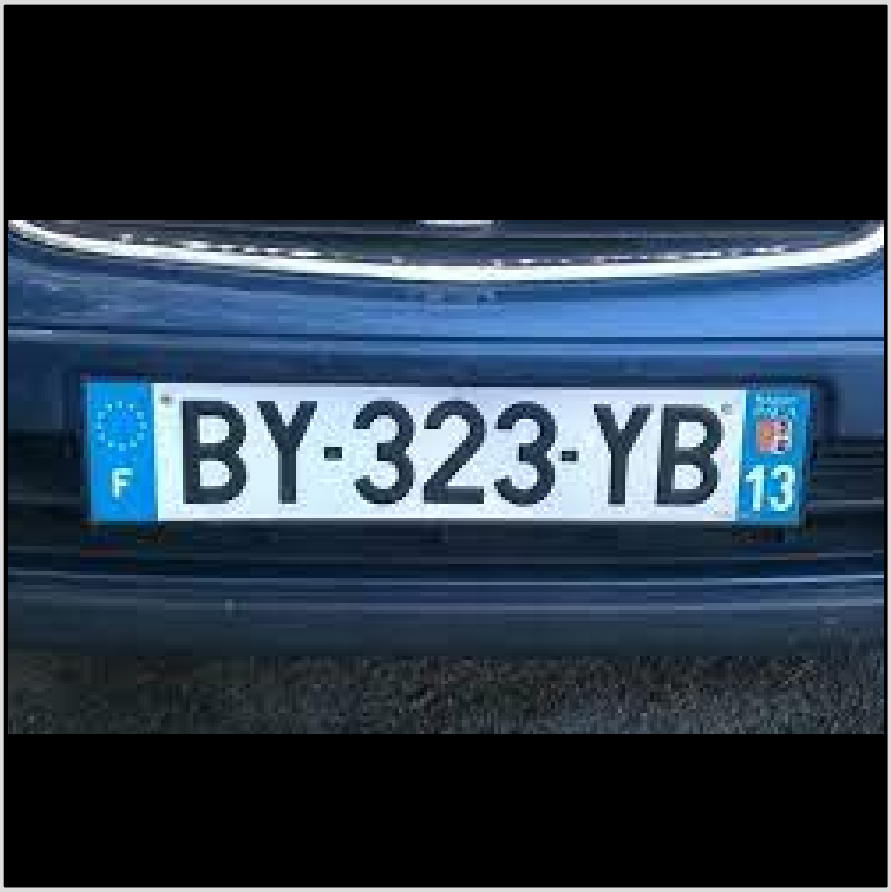

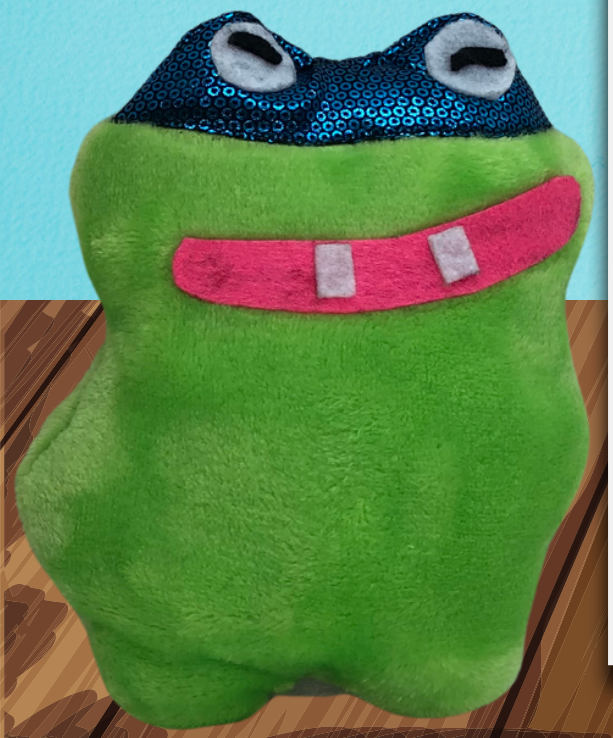

Super grenouille a pris une photo de la plaque d'immatriculation de la voiture de son papy, quels chiffres vois-tu??

Wonder Maîtresse

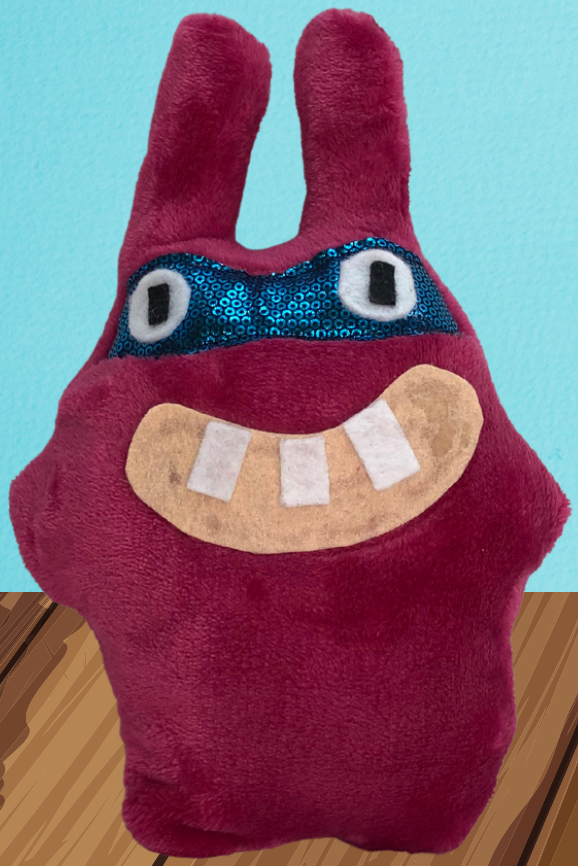

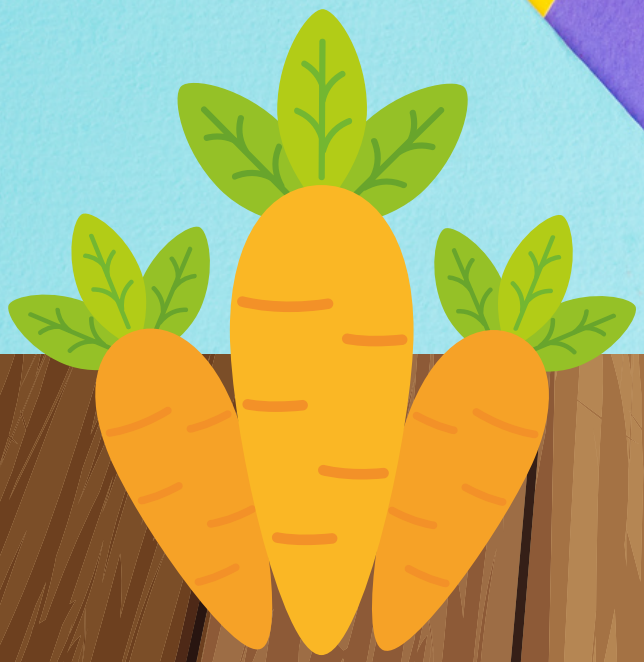

Super Lapin avait 6 carottes pour faire un gâteau...combien en-a-t-il déjà mangé?

Wonder Maîtresse

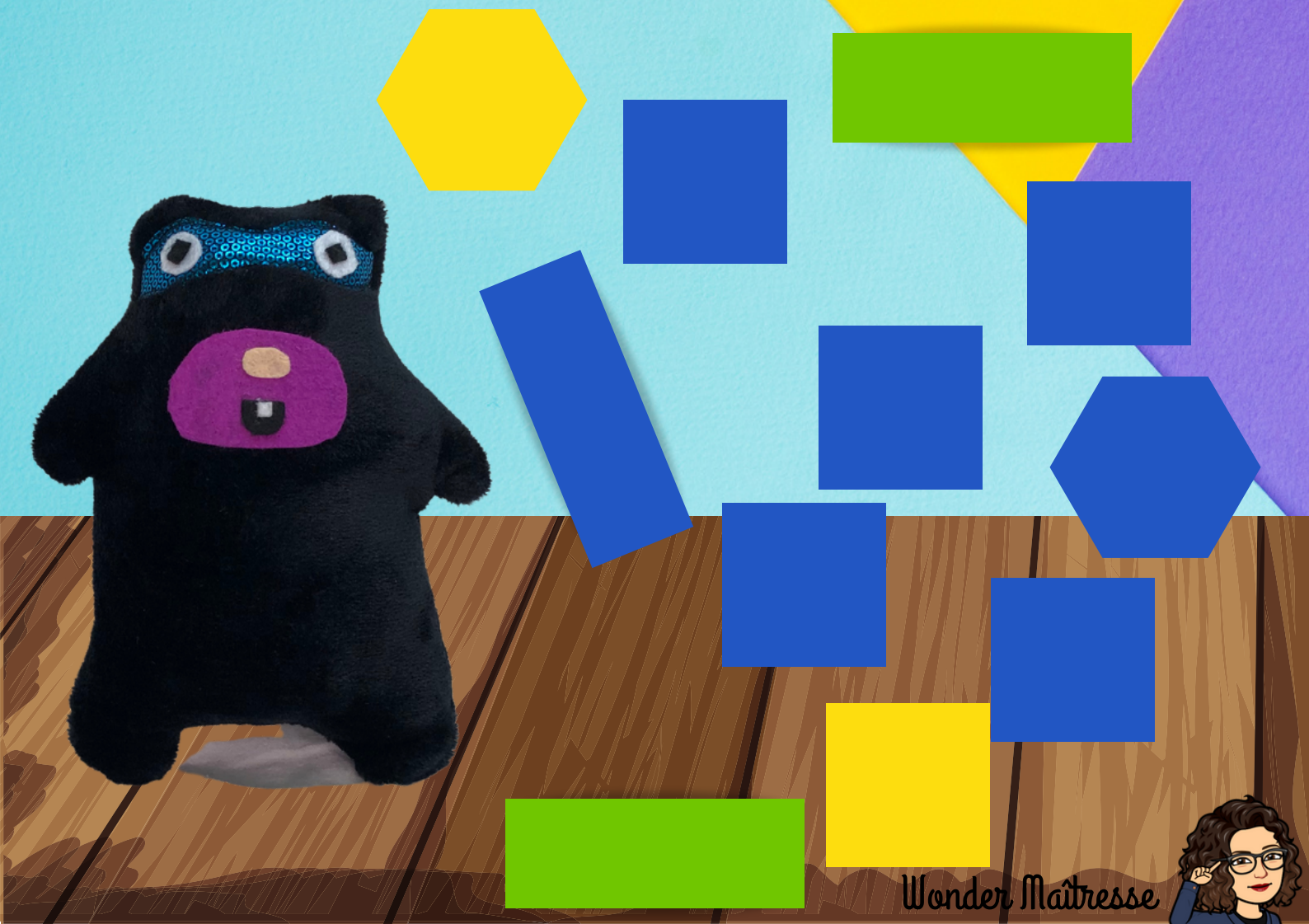

Combien vois-tu de carrés bleus?

Wonder Maîtresse

Qui gagne la bataille?

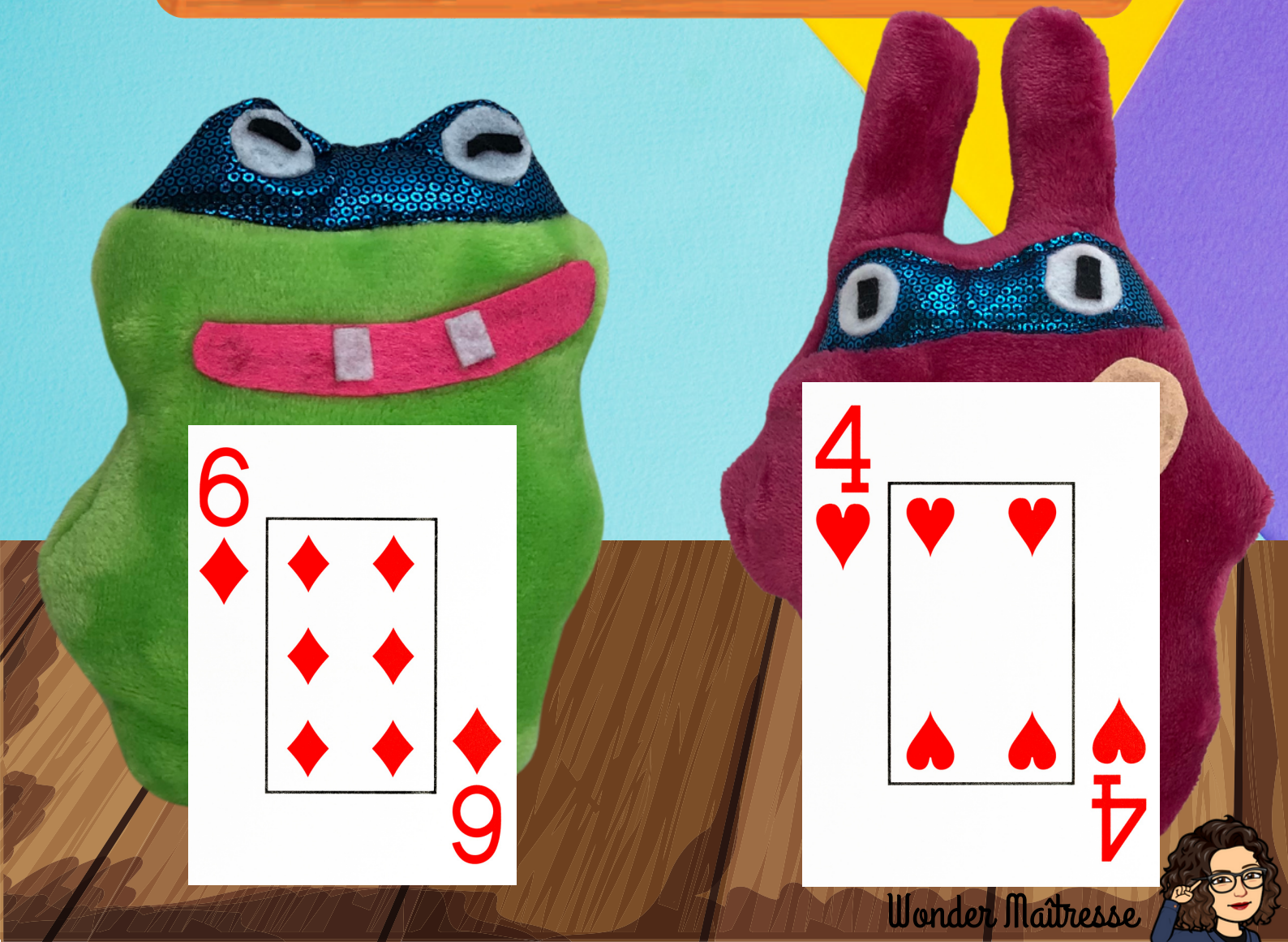

Wonder Maîtresse

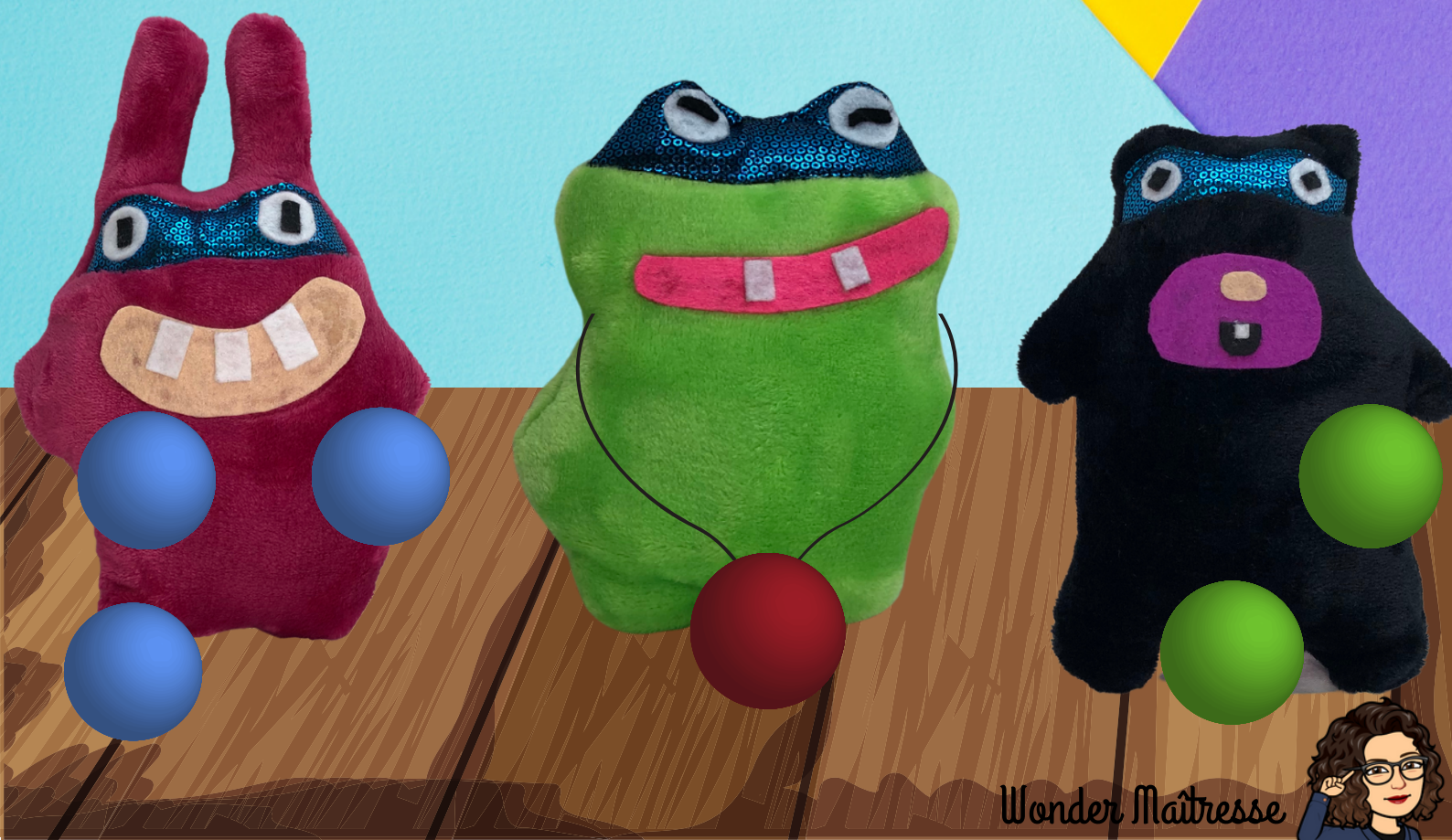

Super Lapin donne 3 perles bleues à Super Grenouille et Super Ours en donne 2 vertes, combien de perles aura Super Grenouille sur son collier?

Wonder Maîtresse

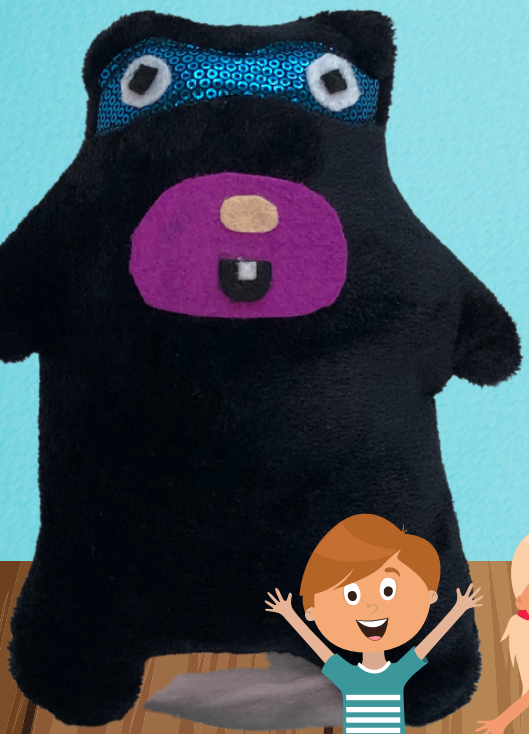

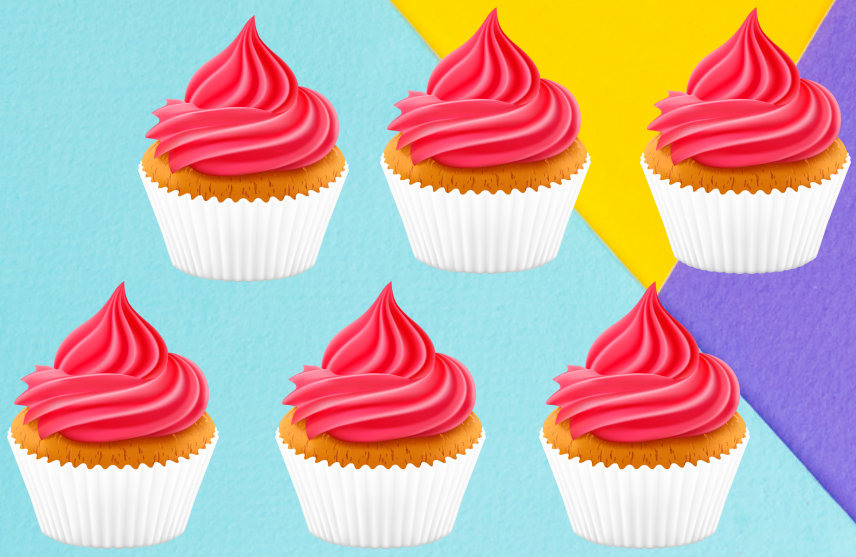

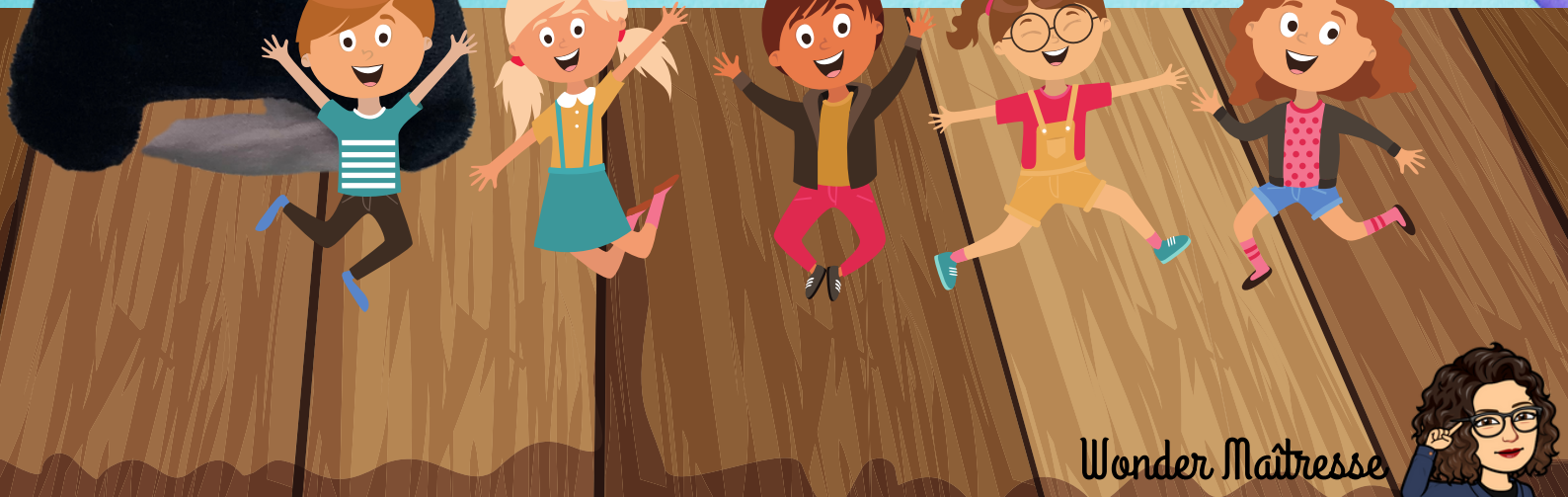

Super Ours a invité des enfants pour le goûter, y'aura-t-il assez de gâteaux pour tout le monde?

Wonder Maîtresse

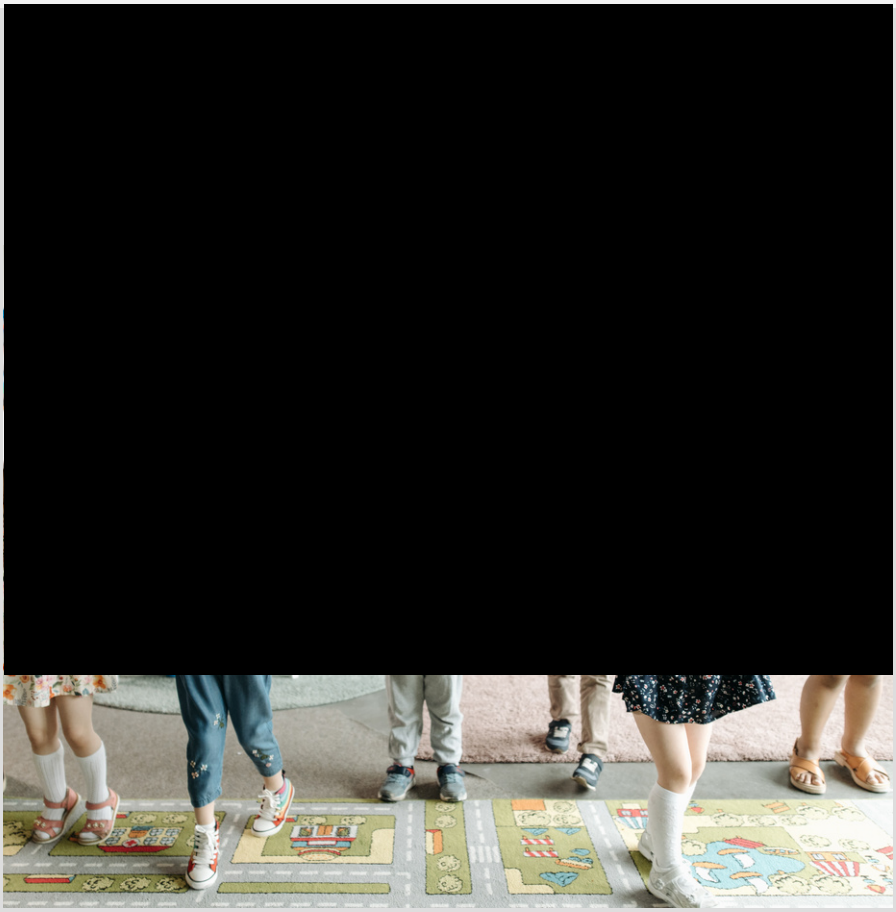

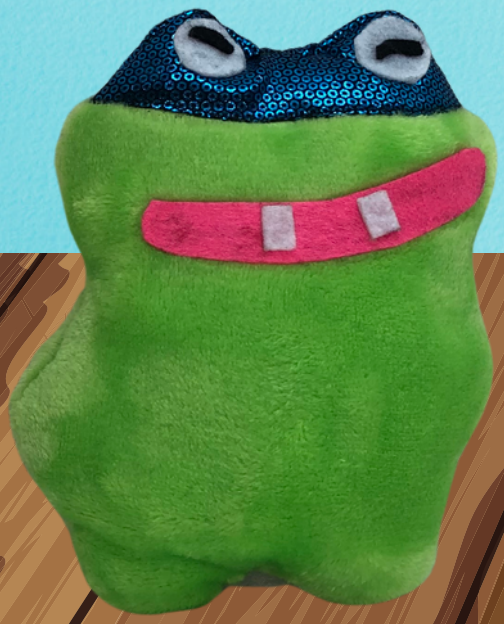

Super Grenouille est allé voir un spectacle de danse, combien d'enfants ont dansé?

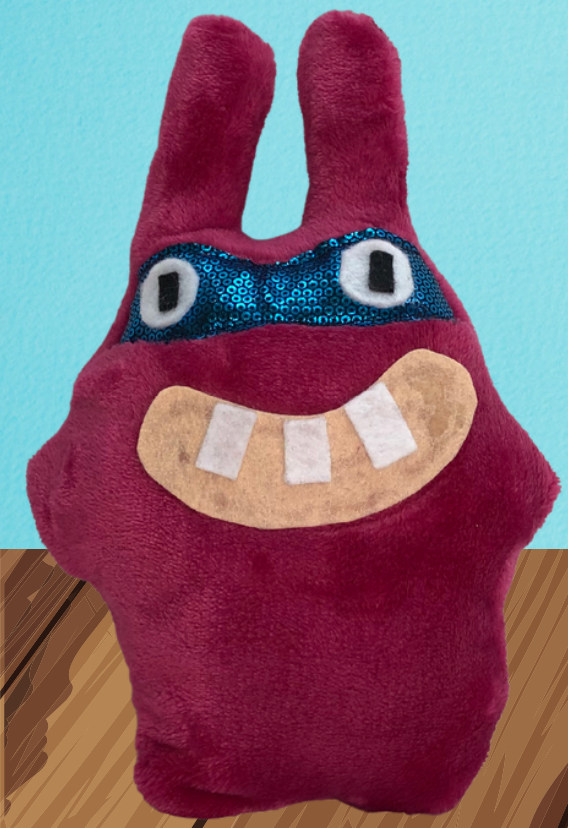

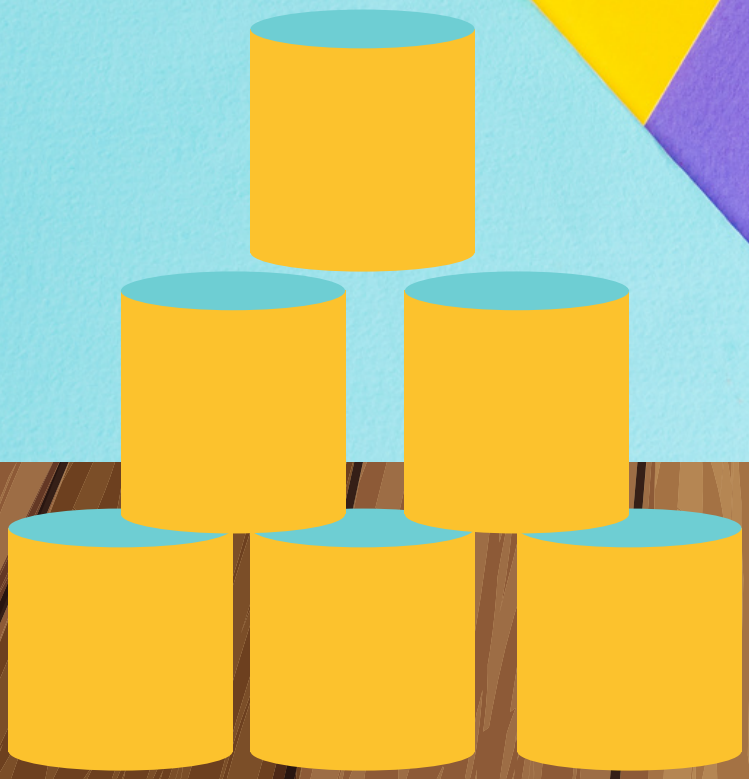

Super Lapin a construit une pyramide, combien a-t-il utilisé de cylindres?

Wonder Maîtresse

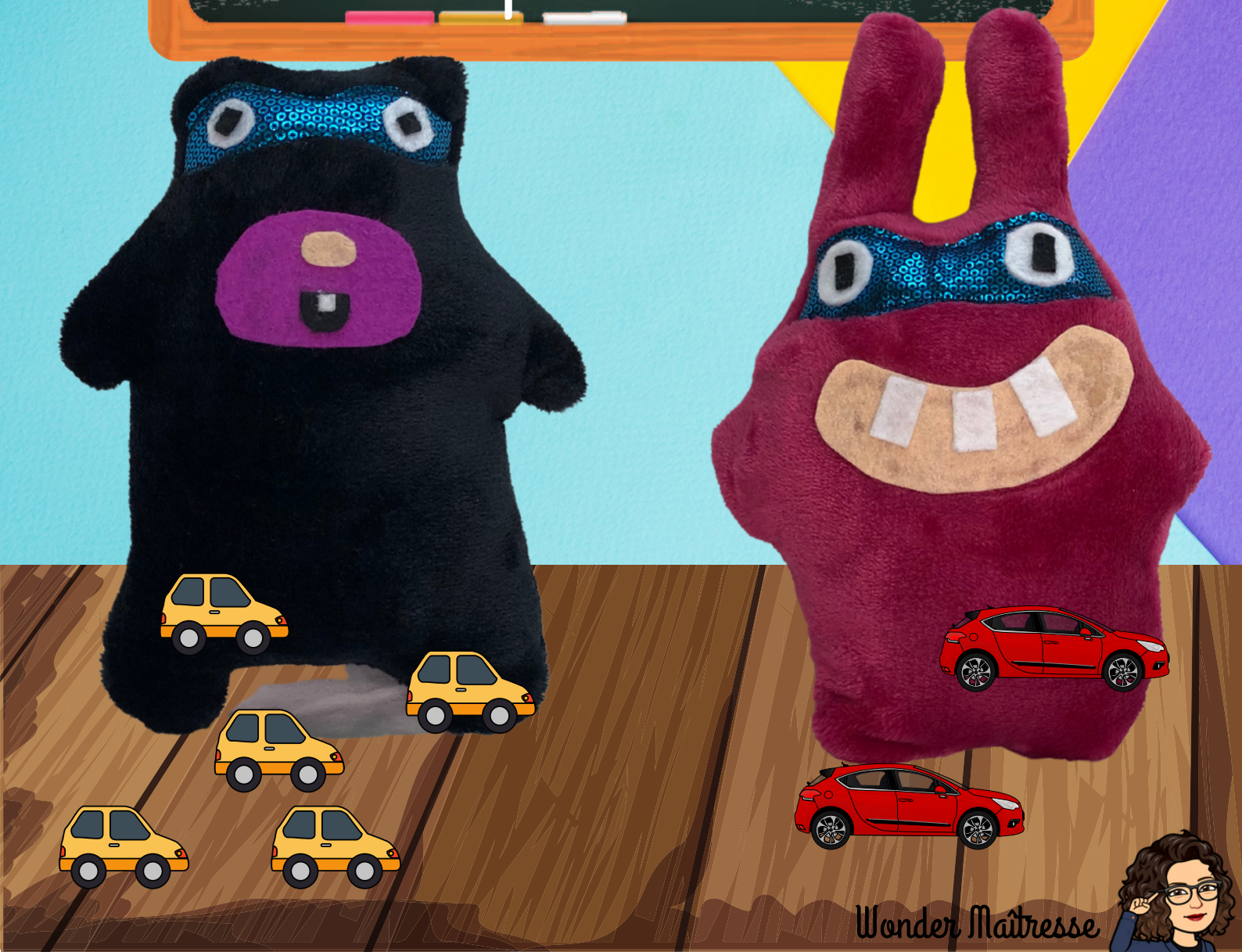

Super Ours a 5 voitures, Super Lapin 2, combien doit-il encore en prendre pour en avoir autant que Super Ours?

Wonder Maîtresse

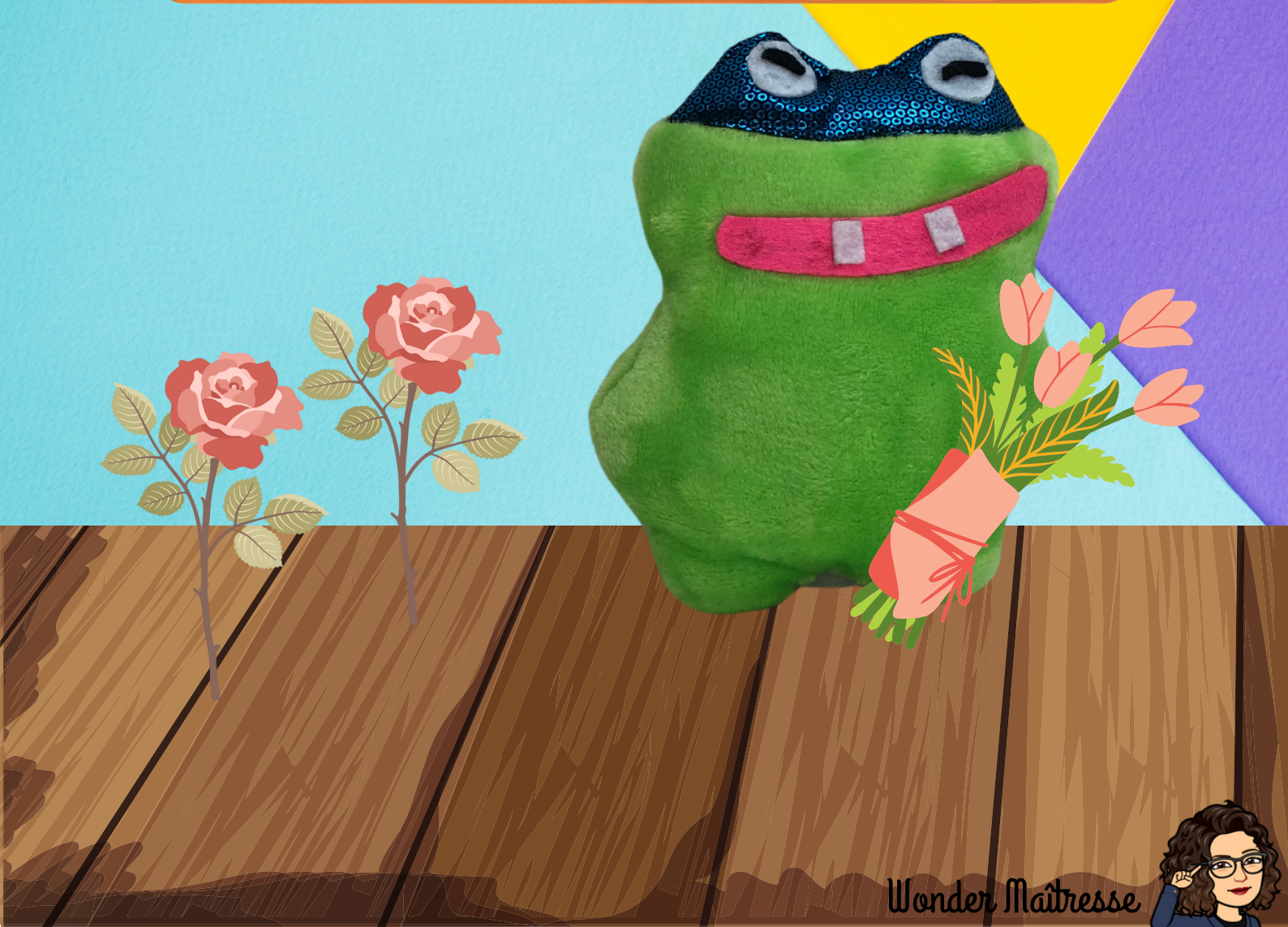

Super Grenouille prépare un bouquet de fleurs, il cueille encore 2 roses combien aura-t-il de fleurs dans son bouquet?

Wonder Maîtresse

Qui remporte cette super bataille?

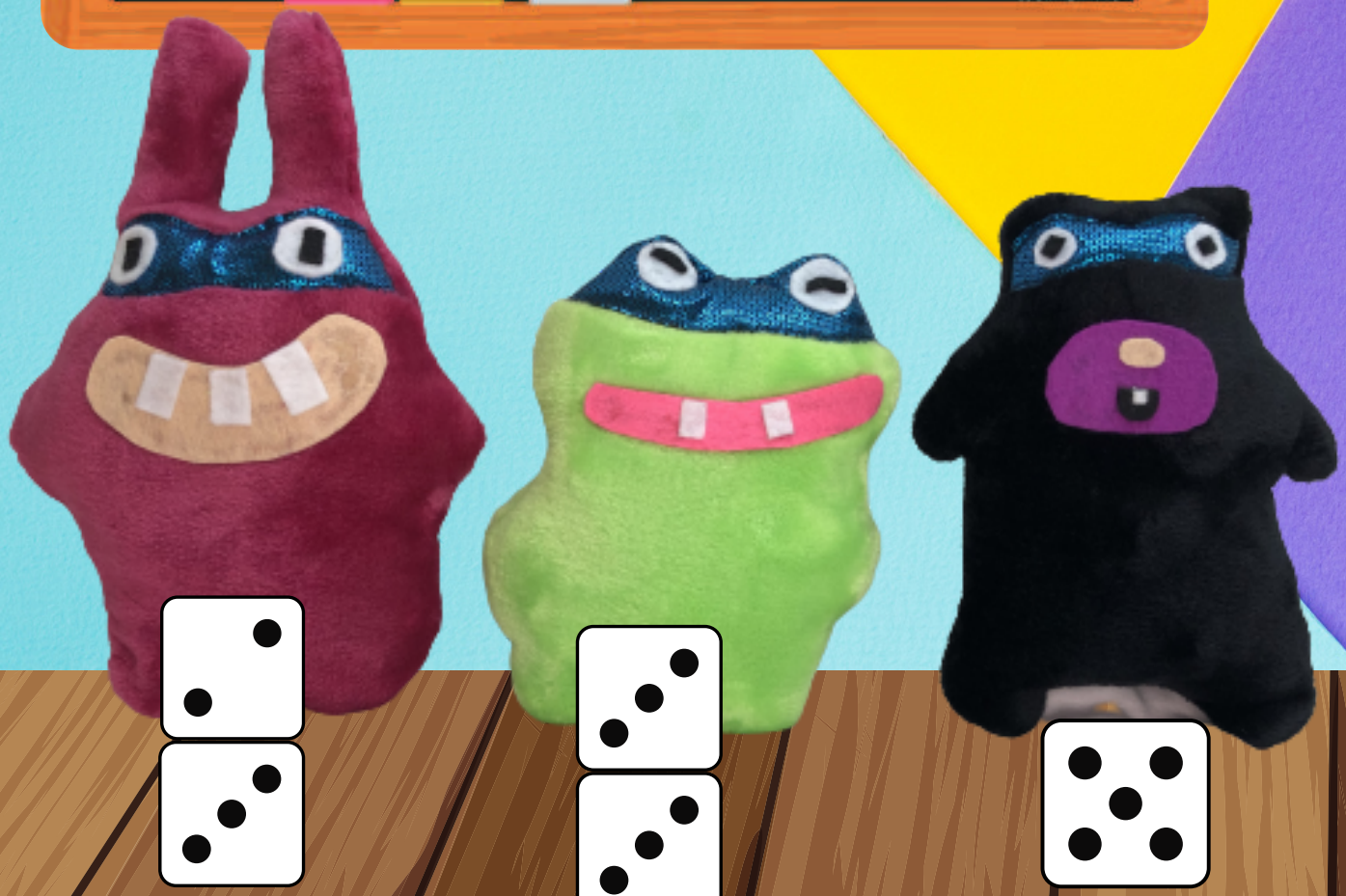

Wonder Maîtresse

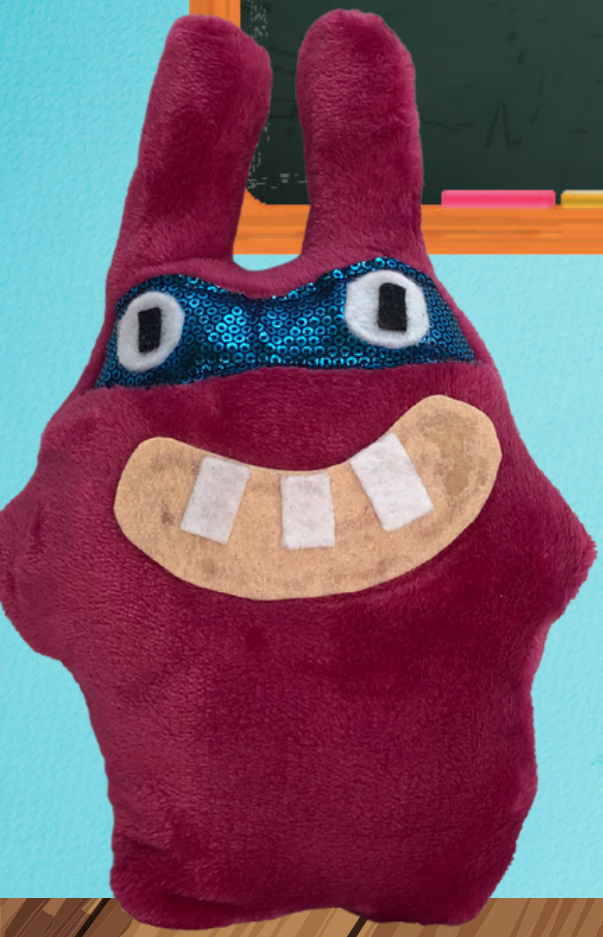

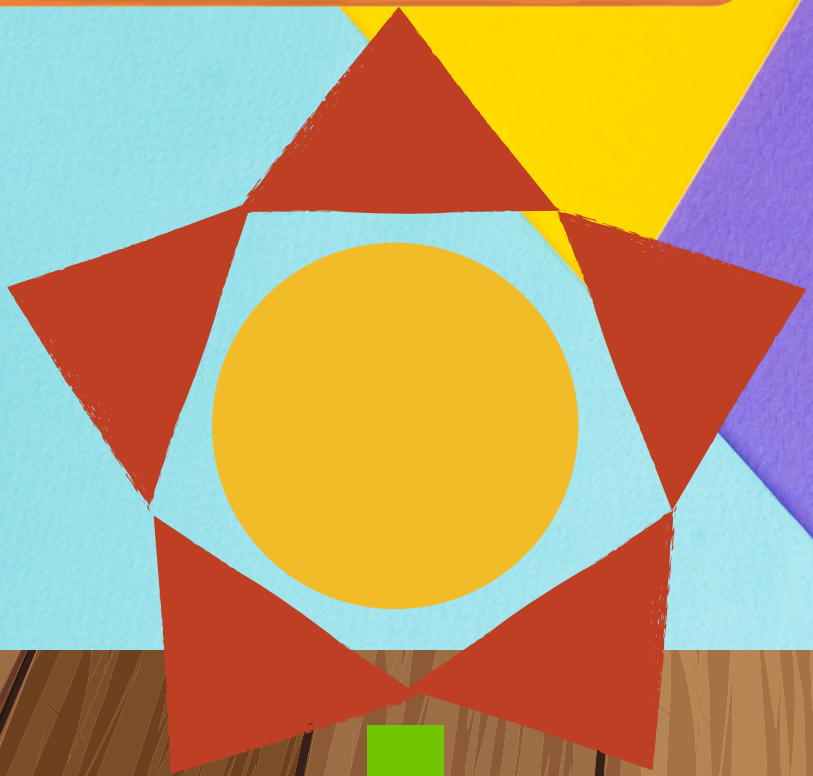

Combien de triangles trouve-t-on sur le dessin de Super Lapin?

Wonder Maîtresse

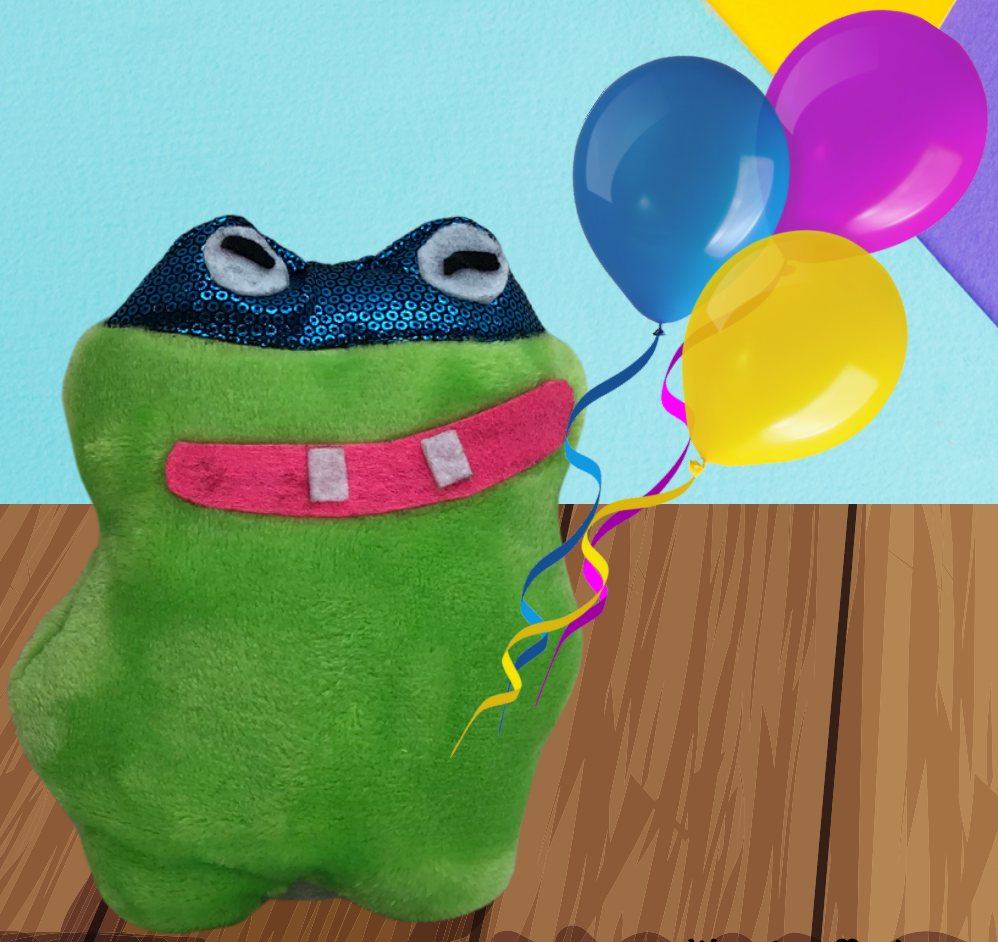

Super Grenouille a acheté des ballons à la fête forraine mais 2 se sont envolés, combien en avait-il?

Wonder Maîtresse

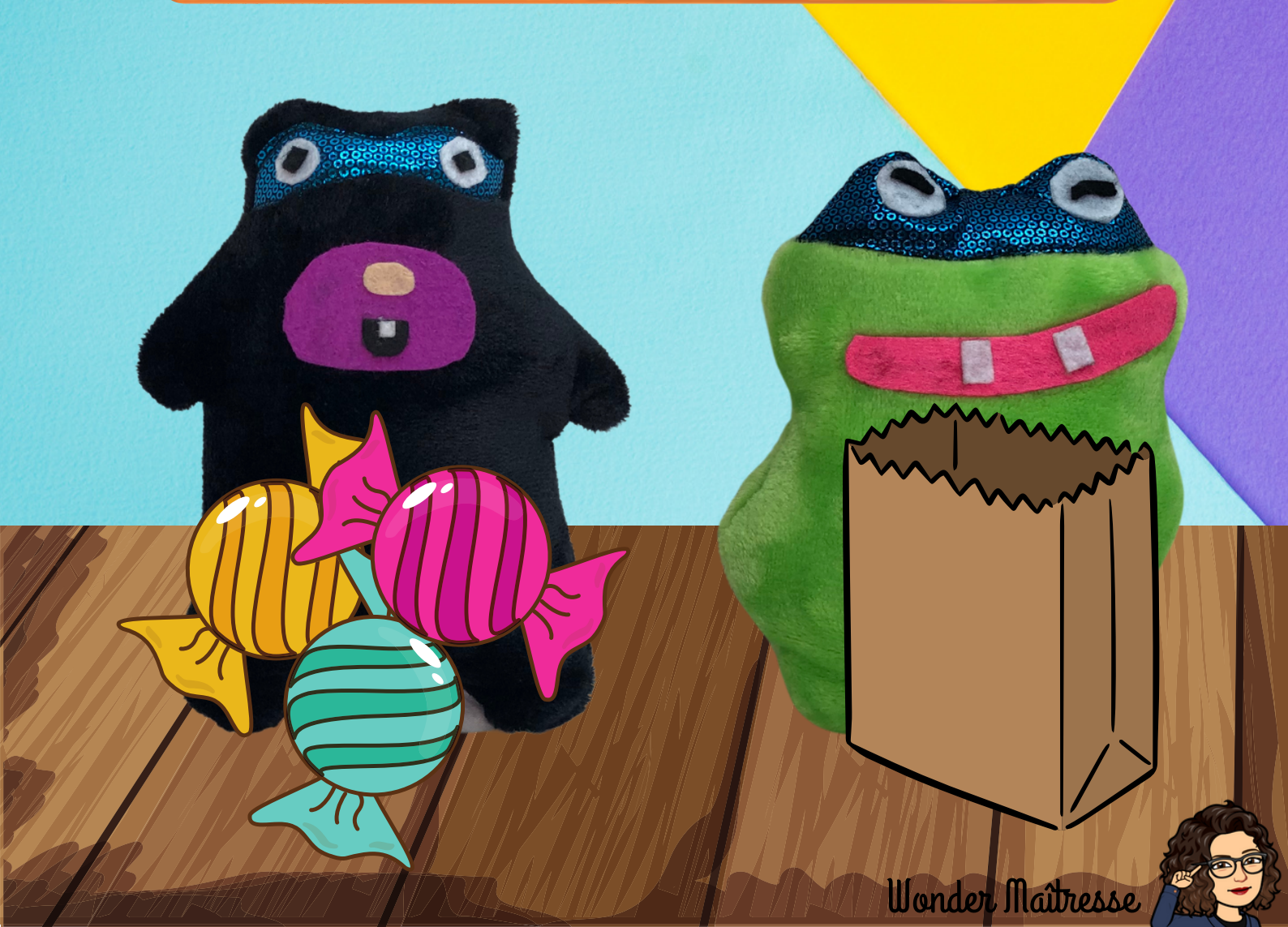

Super Ours a 3 bonbons, Super Grenouille en a 1 de plus, combien en-a-t-elle?

Wonder Maîtresse

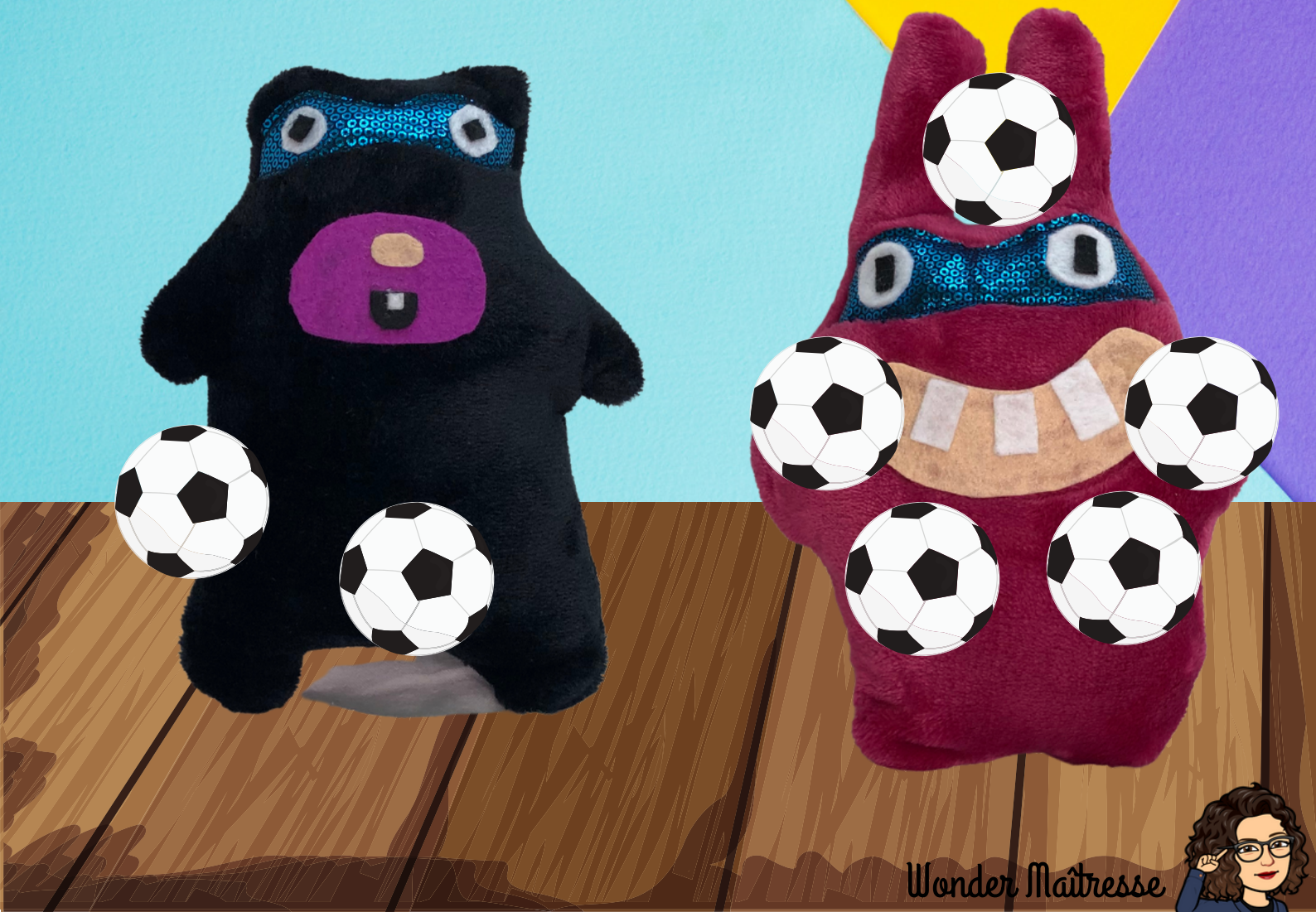

Super Ours a 2 ballons, combien doit-il en prendre pour en avoir autant que Super Lapin?

Wonder Maîtresse

Qui gagne la bataille de dominos?

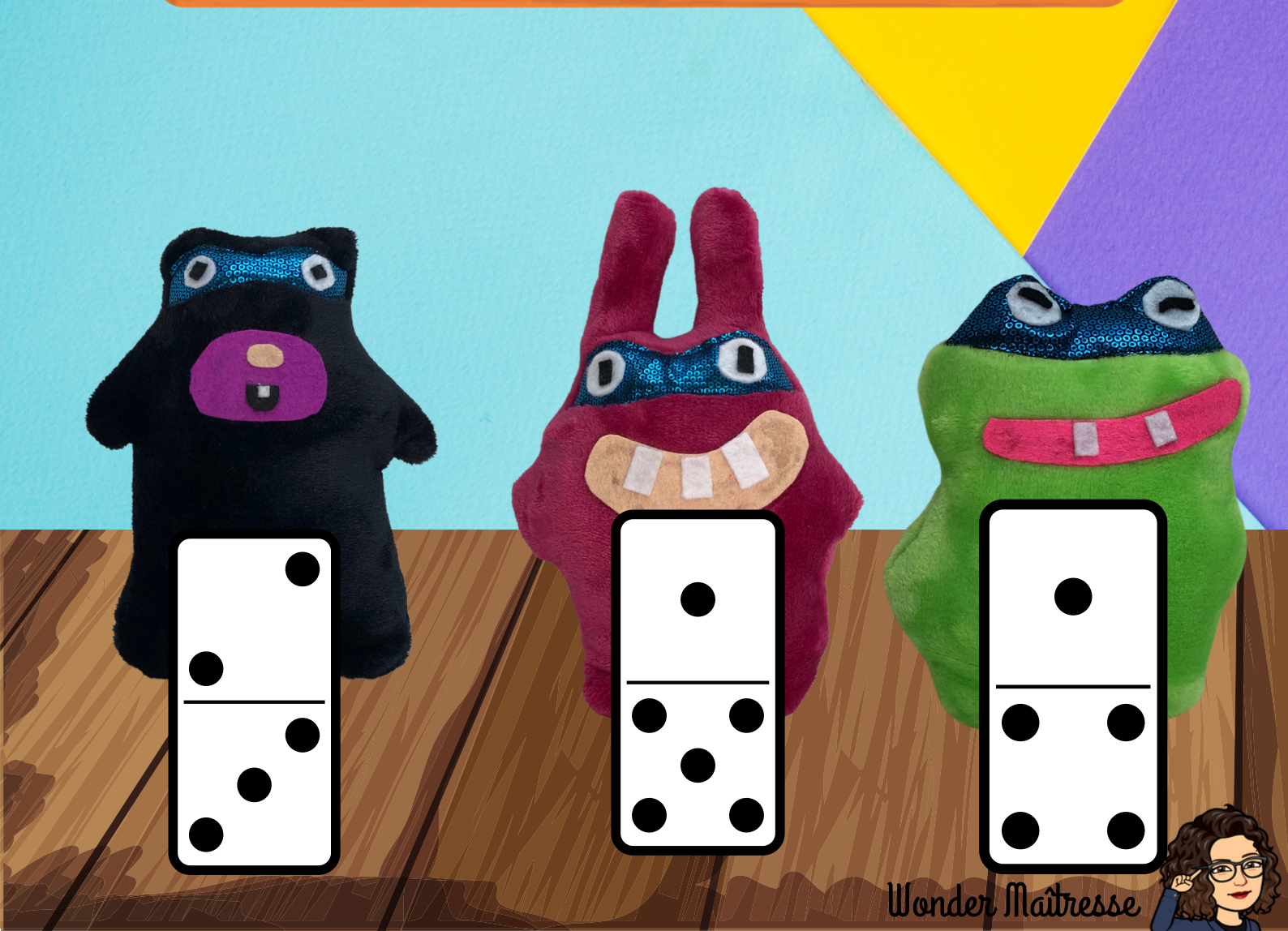

Wonder Maîtresse

Aide Super Grenouille à trouver le chiffre caché...

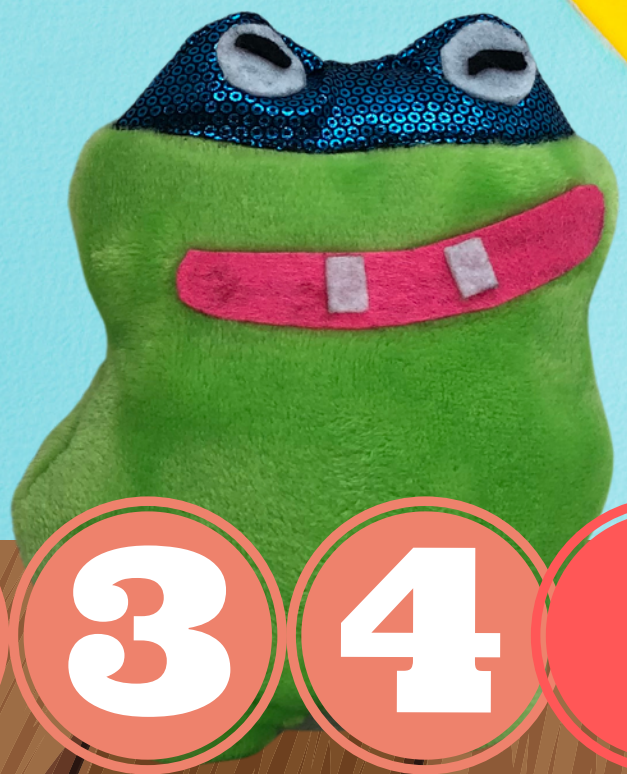

1 2 3 4 ● 6

Wonder Maîtresse

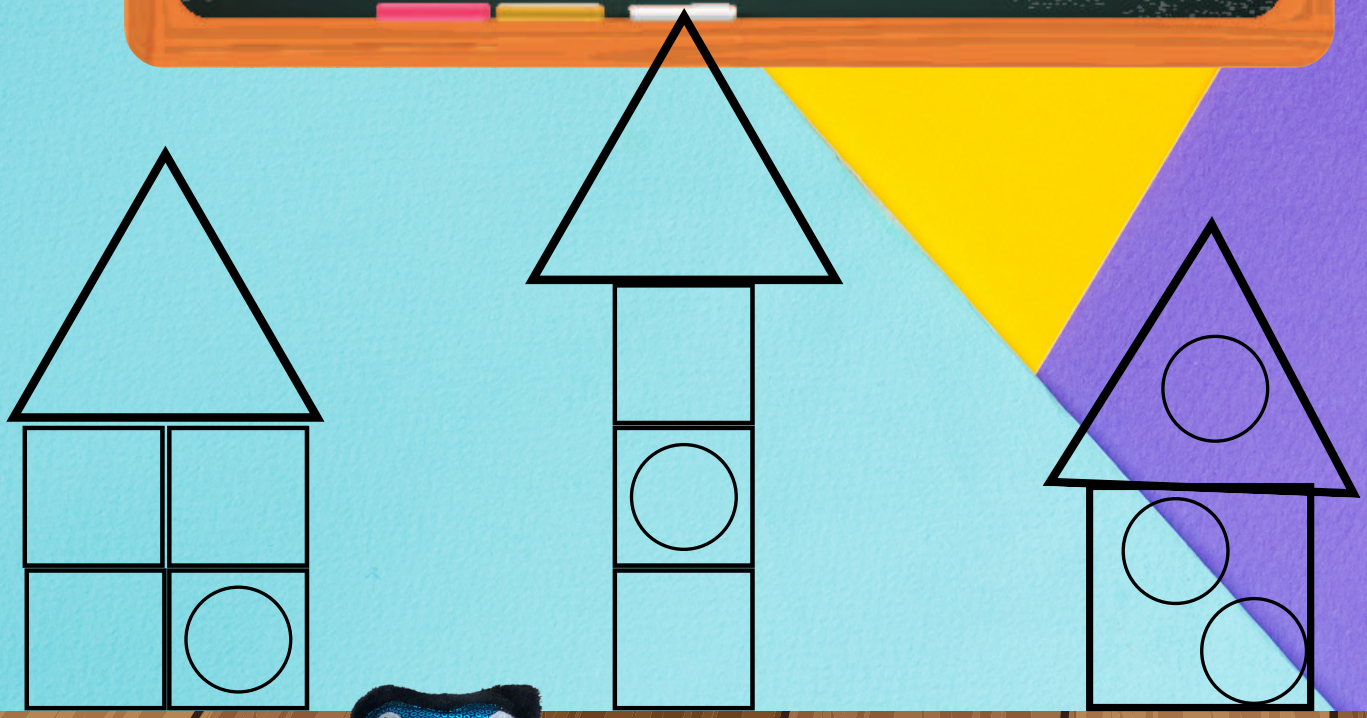

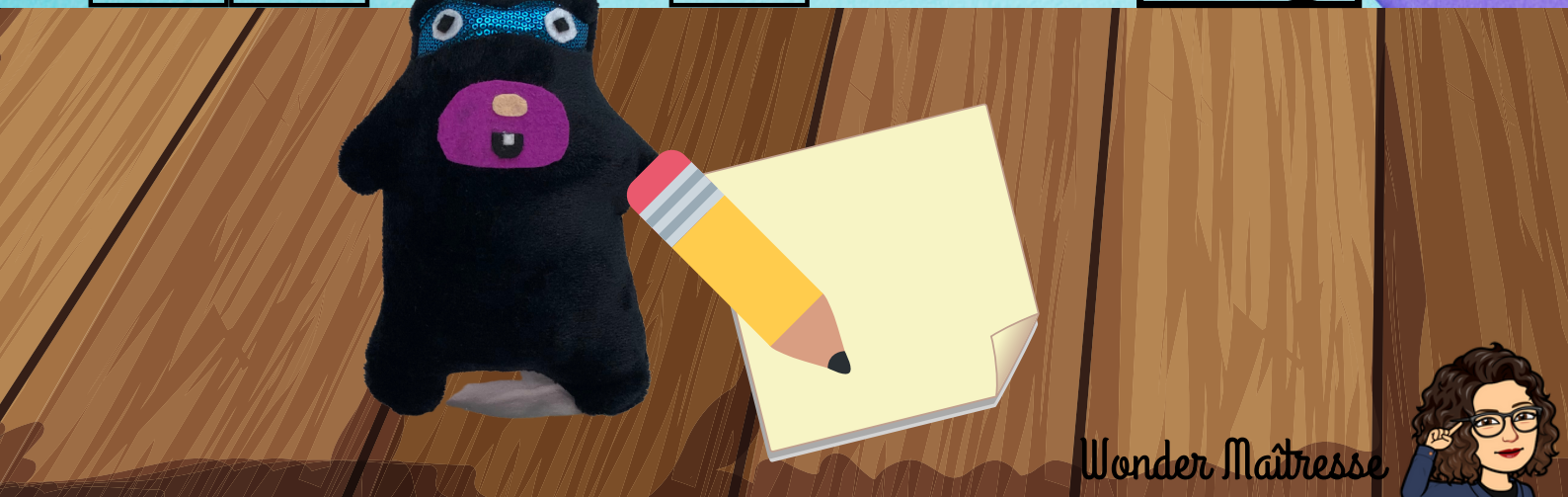

Super Ours veut dessiner une maison avec 3 carrés, 1 triangle et 1 cercle, quel modèle va-t-il prendre?

Wonder Maîtresse

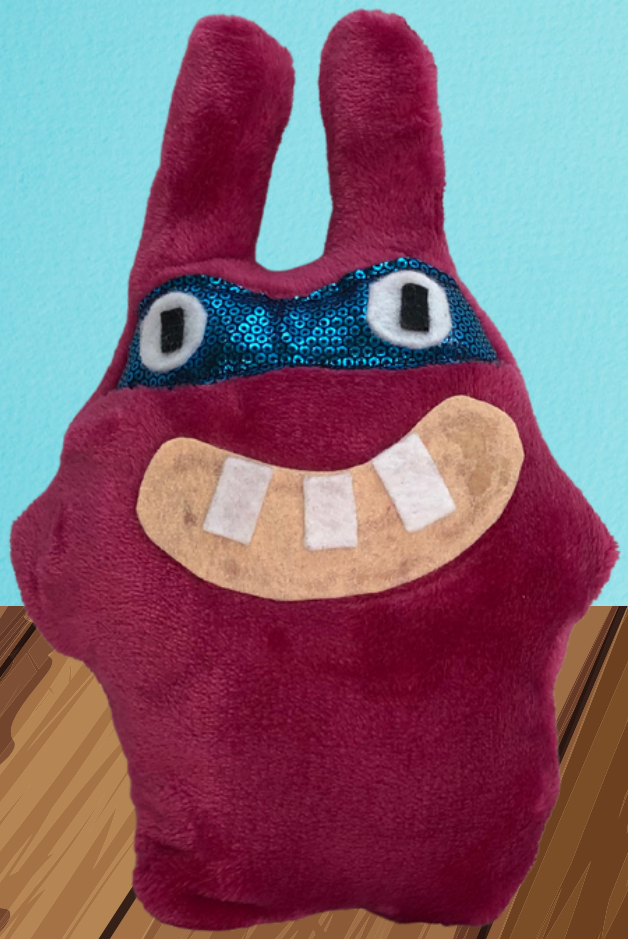

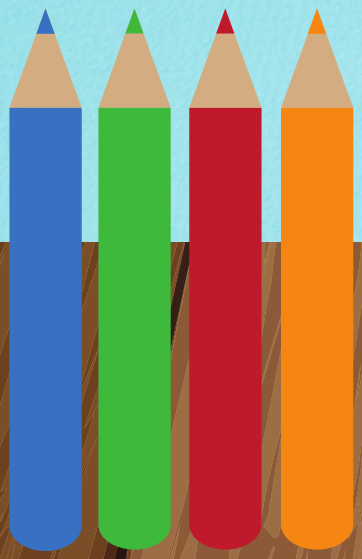

Super Lapin a rangé ses crayons de couleurs, quelle couleur est en premier? En dernier? En 3ème?

Wonder Maîtresse

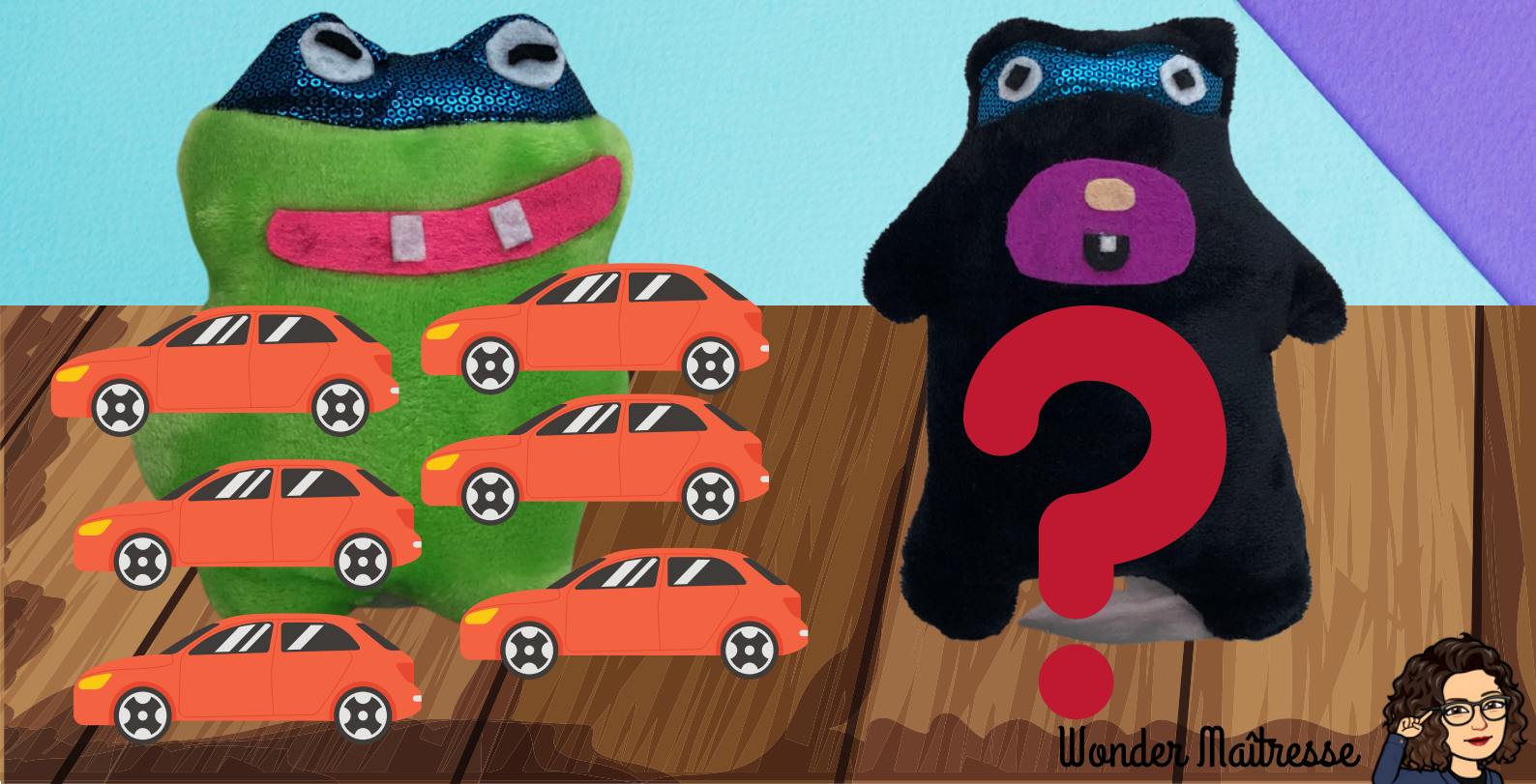

Super Grenouille a 6 voitures, Super Ours 3 de moins, combien en a-t-il?

Wonder Maîtresse

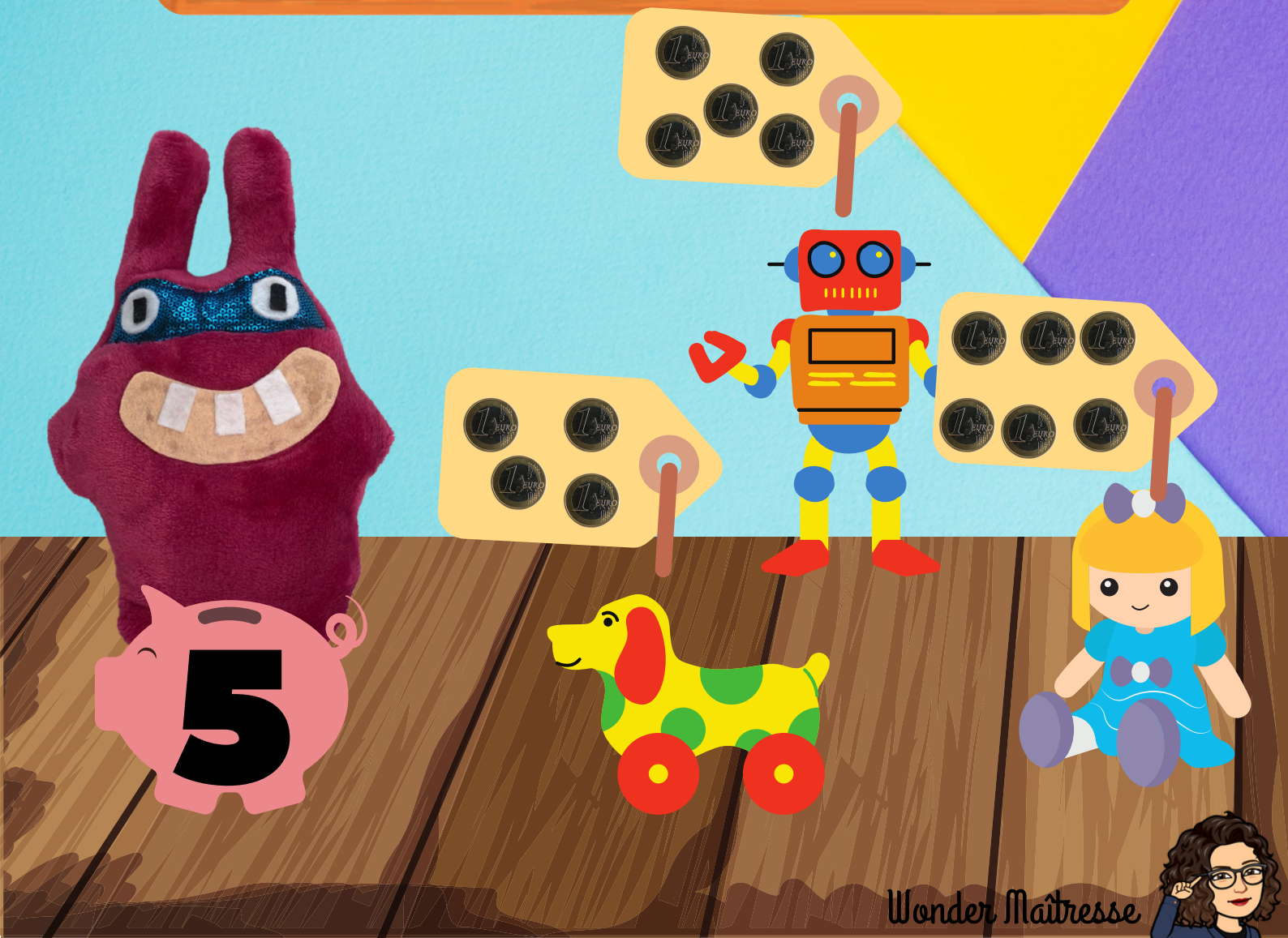

Super Lapin a un peu d'argent dans sa tirelire, quel jouet va-t-il pouvoir acheter?

Wonder Maîtresse

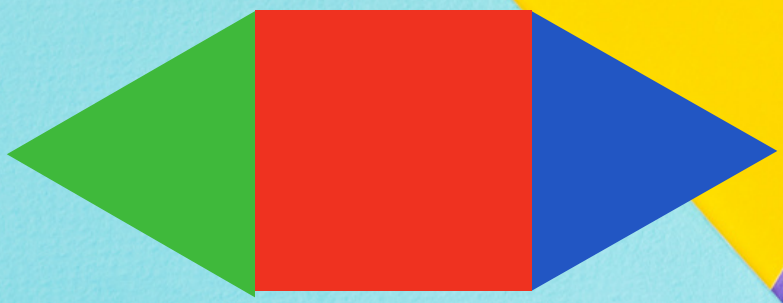

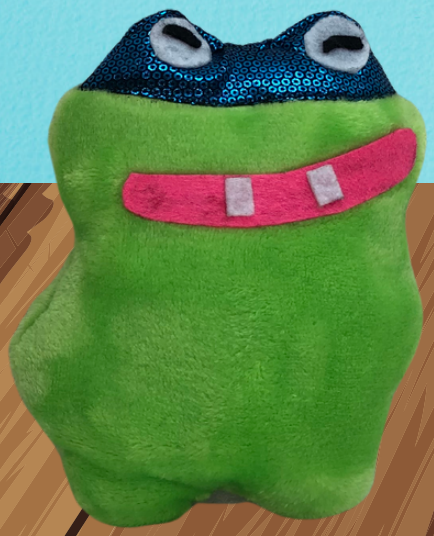

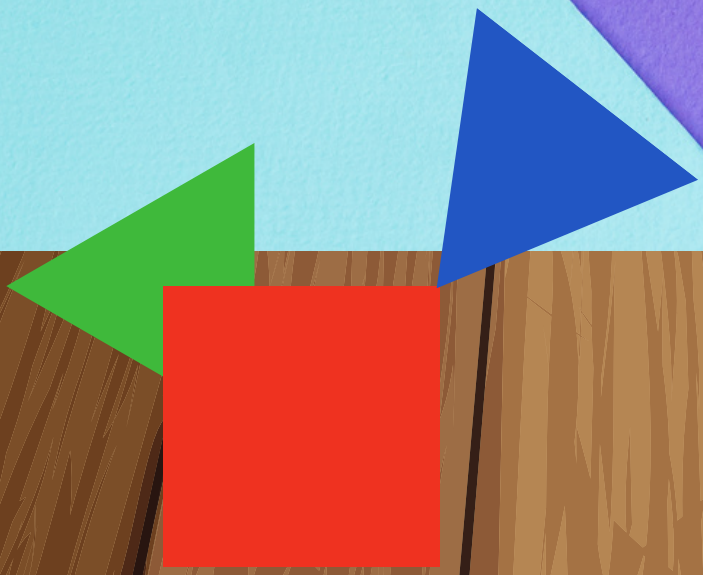

Super Grenouille doit utiliser 2 carrés et 1 triangle pour réaliser une super construction, les formes doivent se toucher par les côtés de longueurs identiques, quelle est la bonne construction?

Wonder Maîtresse

Qui gagne la bataille de cartes?

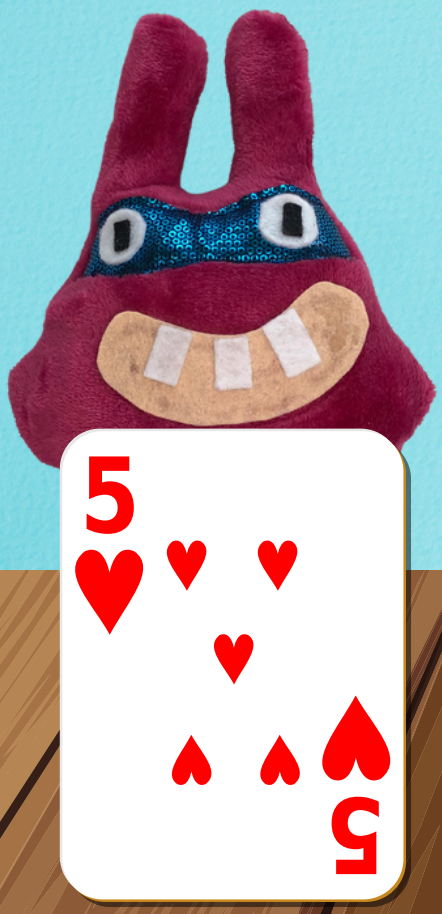

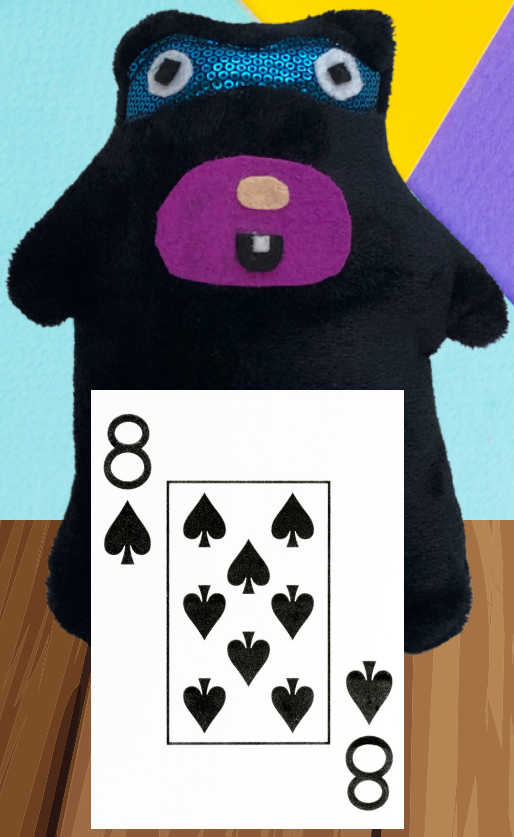

Wonder Maîtresse

Aide Super Grenouille à trouver les chiffres manquants...

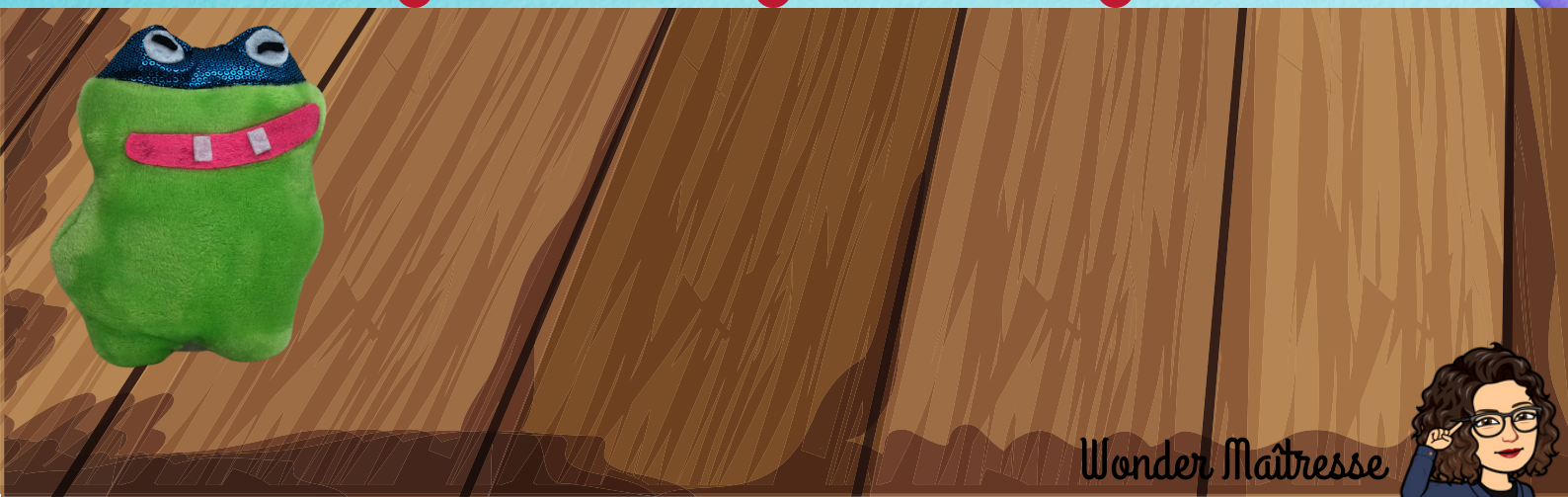

1 ? 3 ? 5 ? 7

Wonder Maîtresse

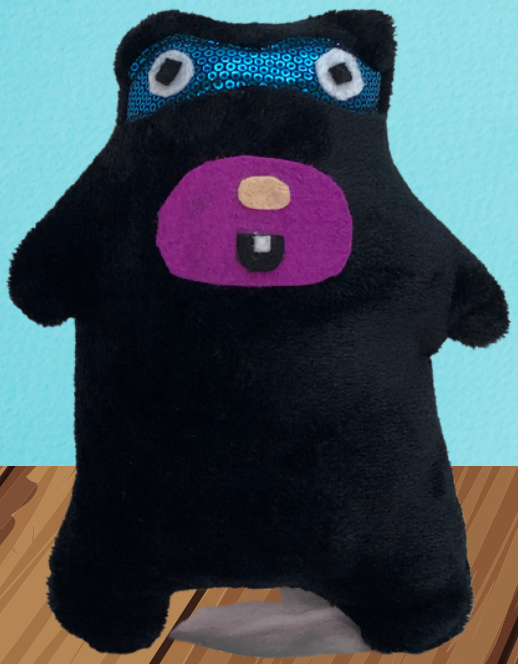

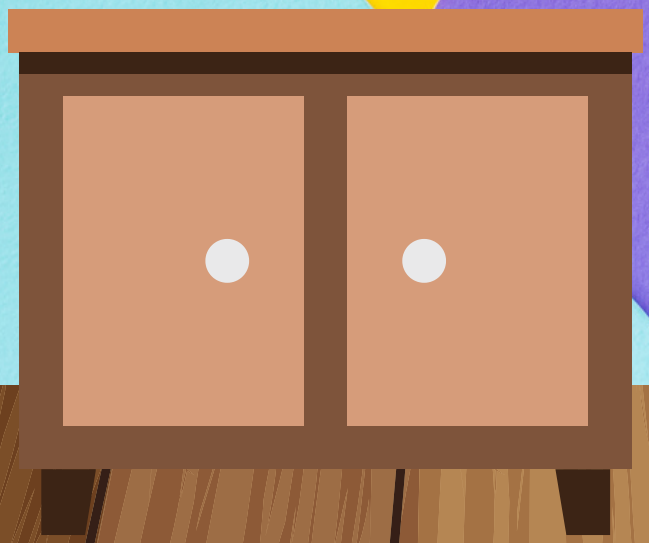

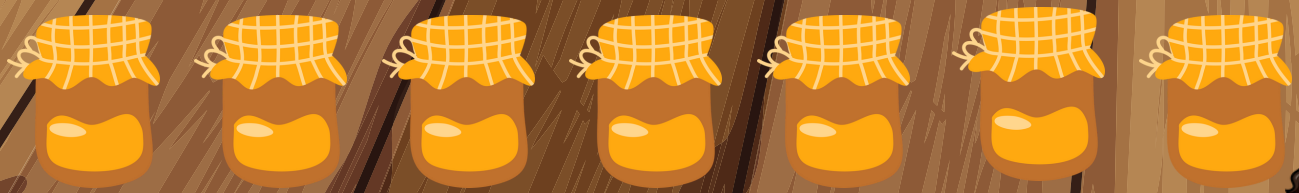

Super Ours à 7 pots de miel, il va en manger 2, combien pourra-t-il en ranger dans son armoire?

Wonder Maîtresse

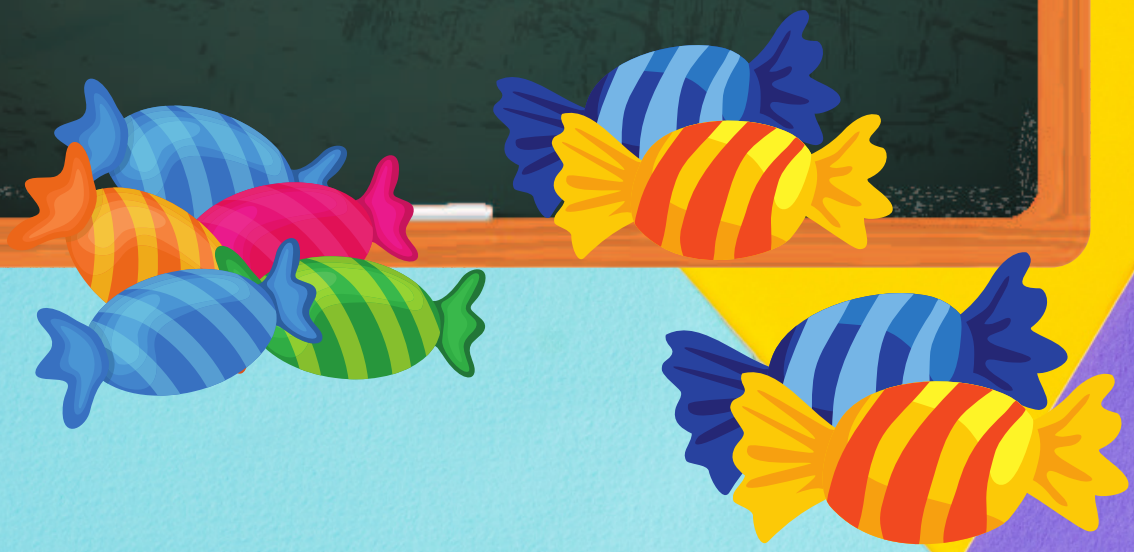

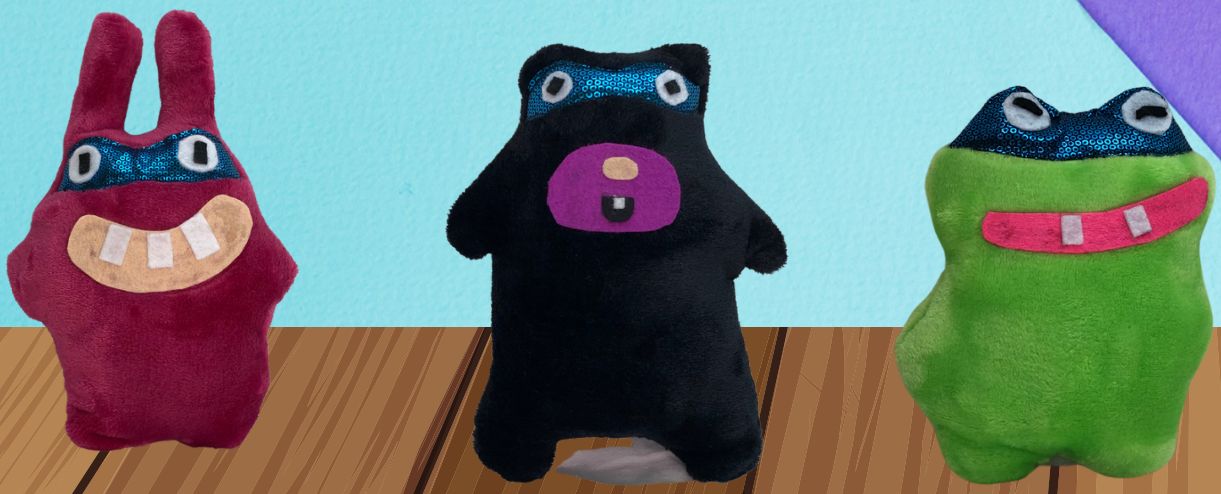

Les "Super" ont reçu 9 bonbons, aide-les à les partager.

Wonder Maîtresse

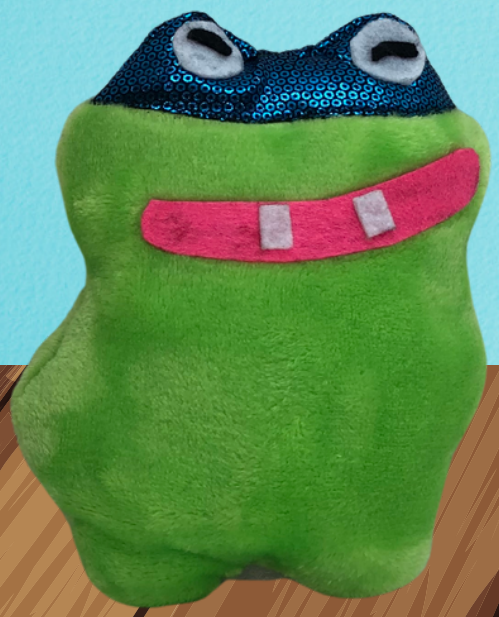

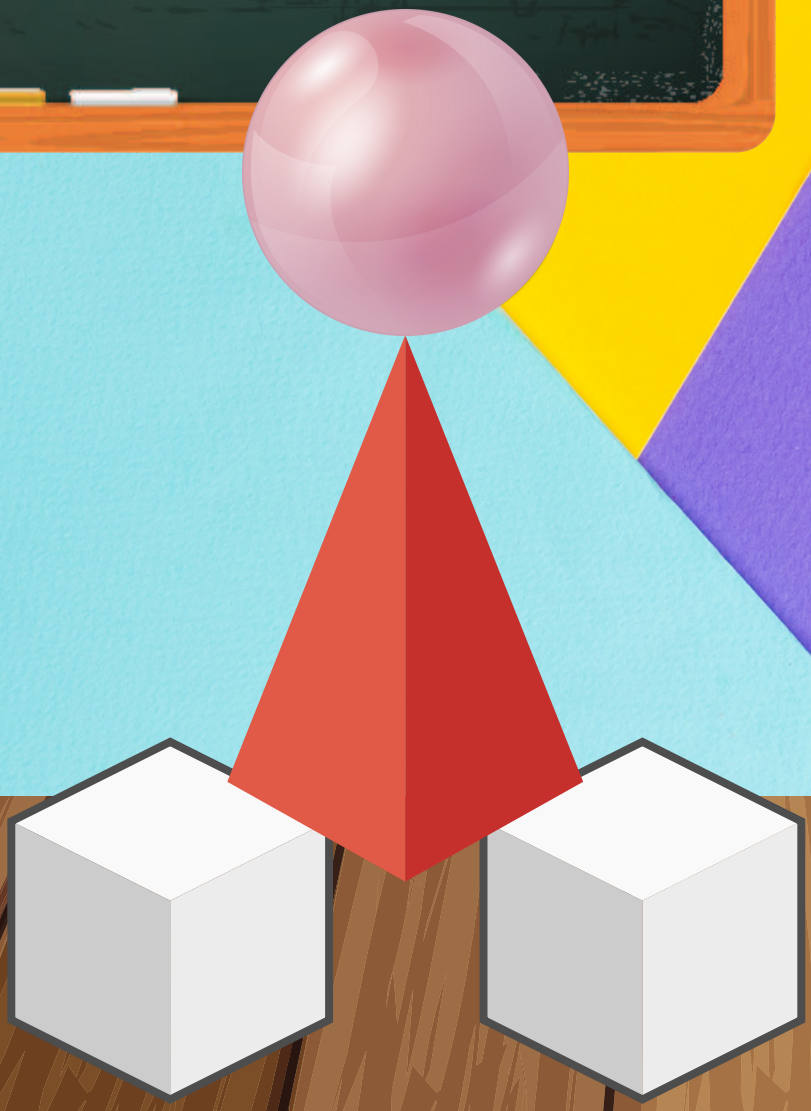

Super Grenouille a fait une jolie construction, peux-tu nommer les solides utilisés?

Wonder Maîtresse

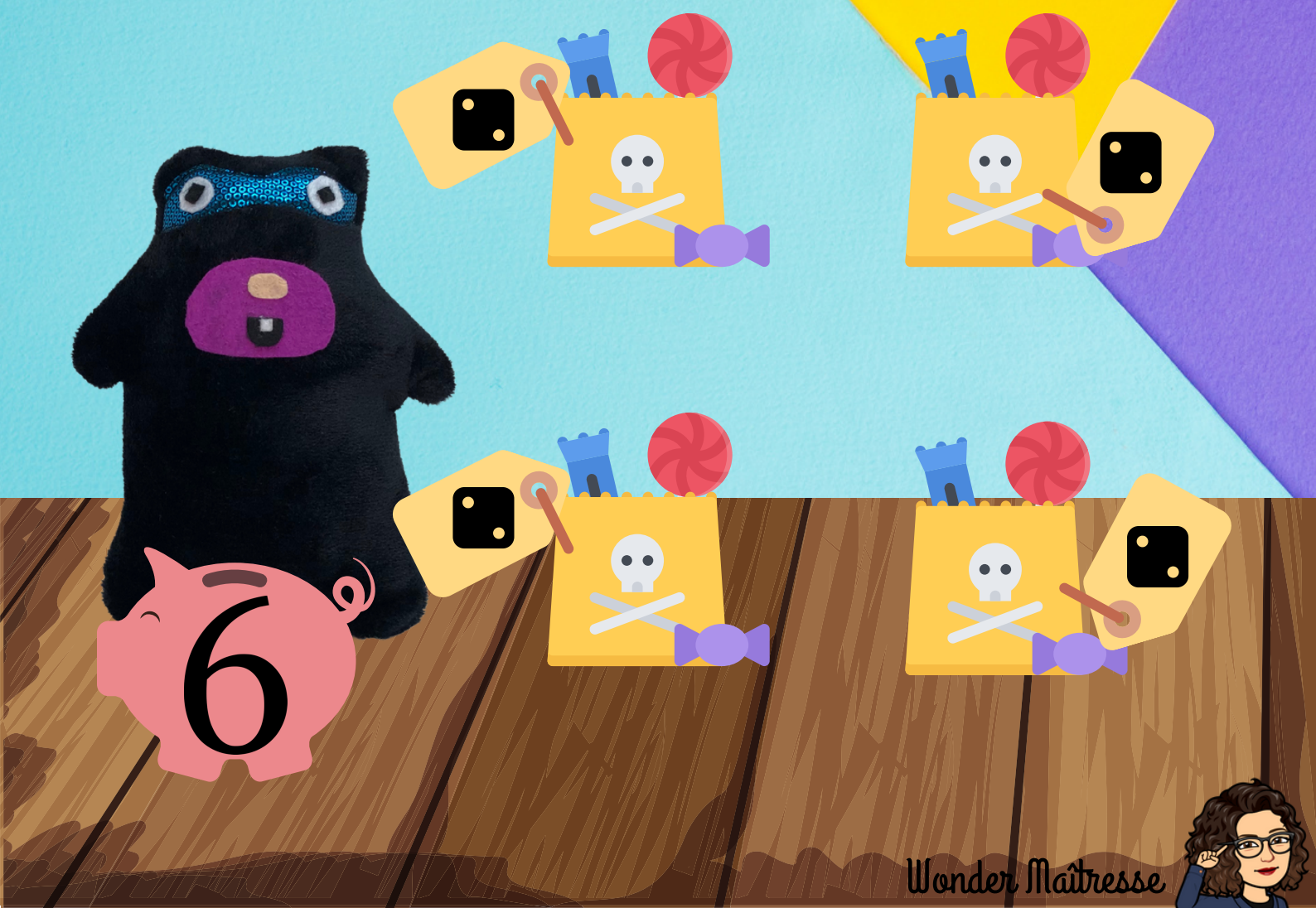

Super Ours veut acheter des bonbons, il a 6 euros combien de paquets va-t-il pouvoir acheter?

Wonder Maîtresse

Qui gagne la bataille?

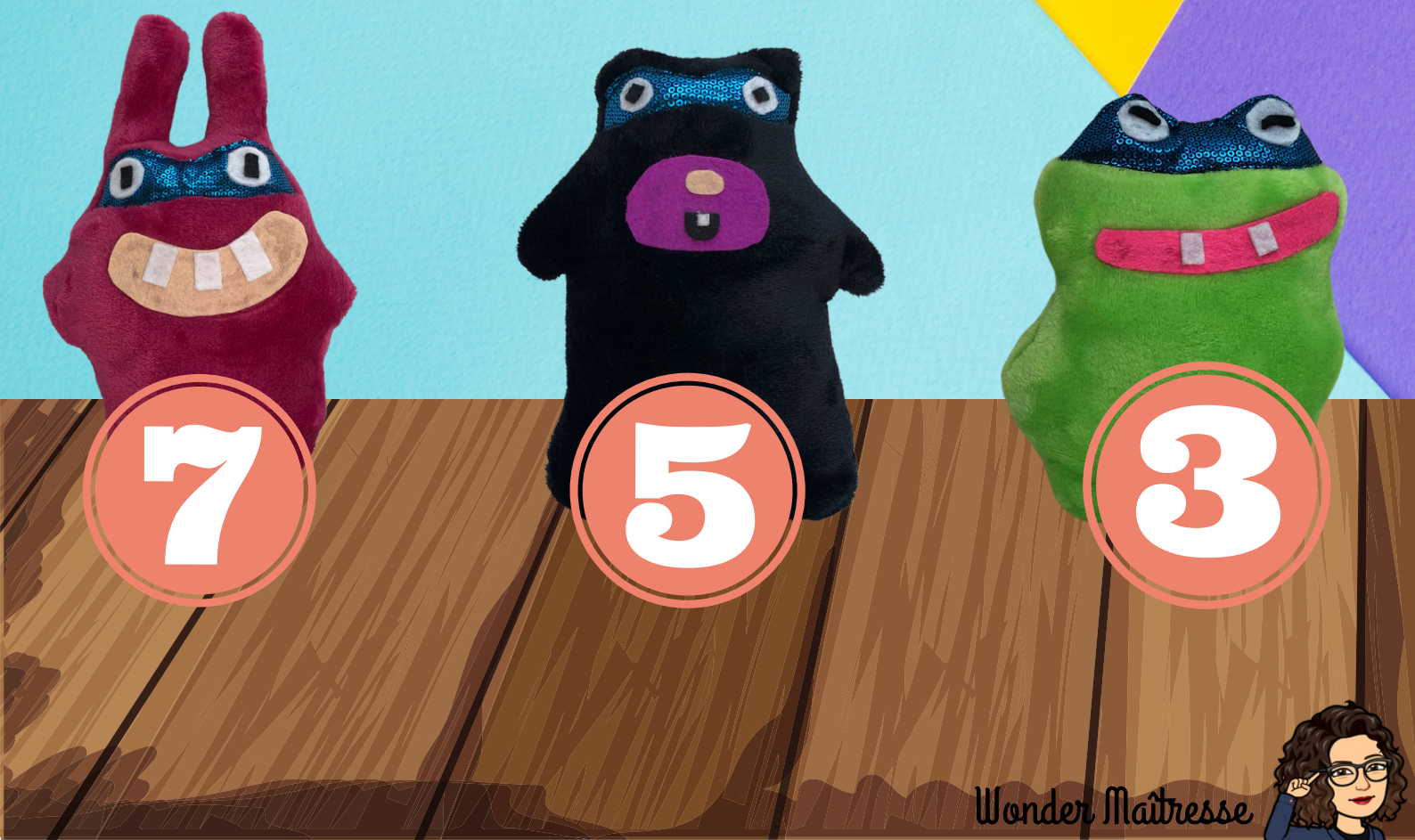

Wonder Maîtresse

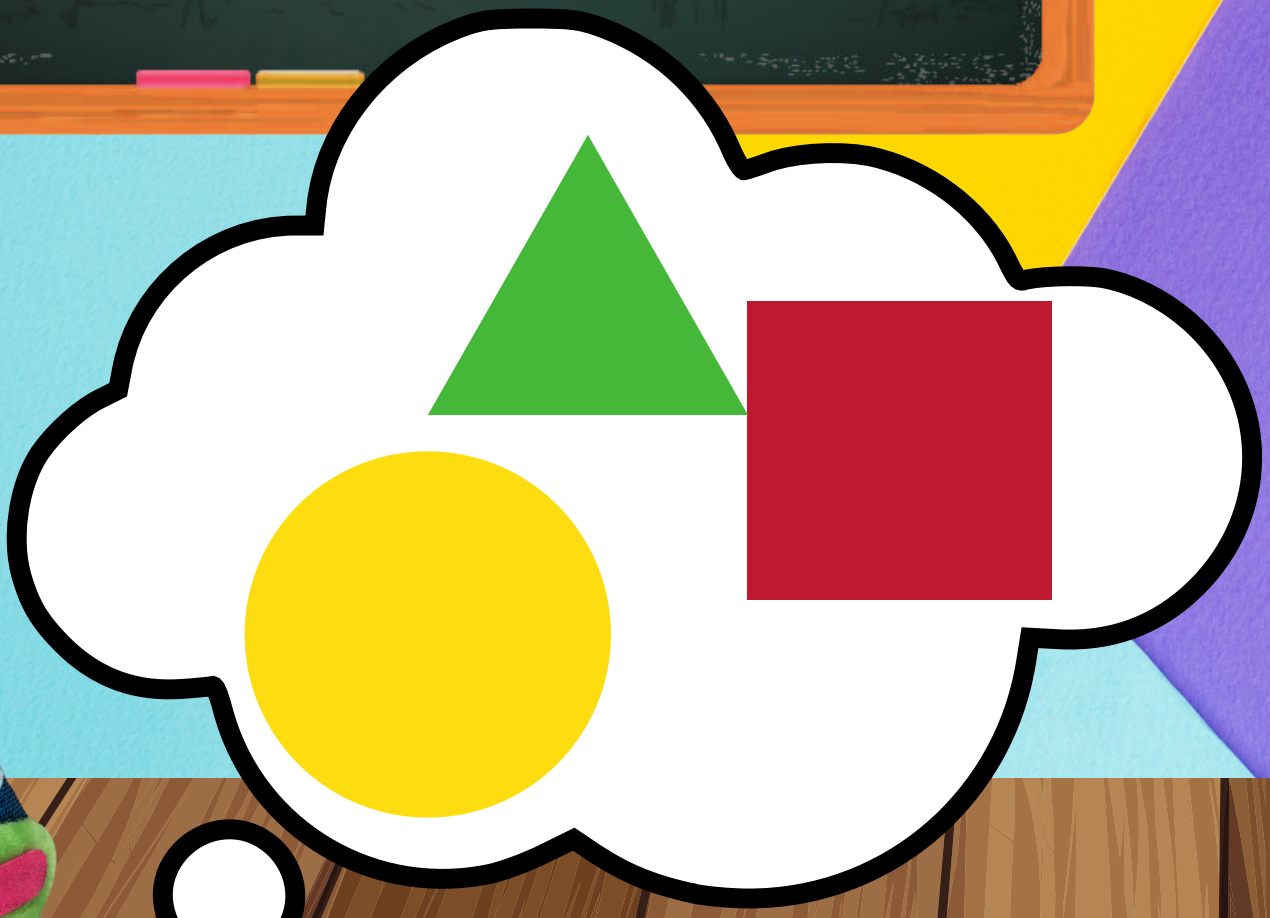

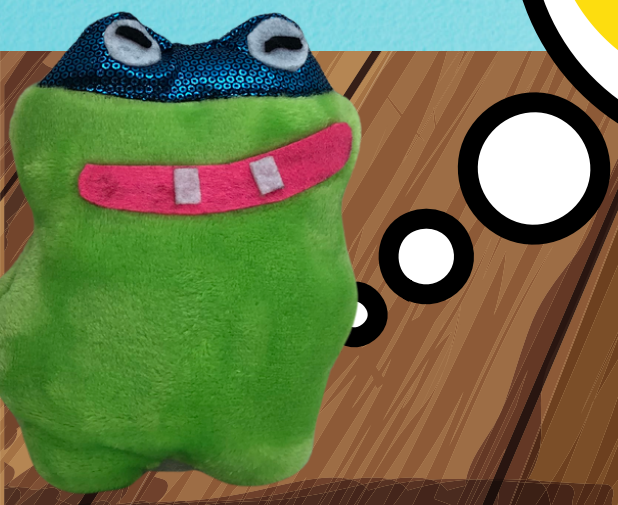

Super Grenouille pense à une forme géométrique qui a 4 côtés, de quelle couleur est-elle?

Wonder Maîtresse

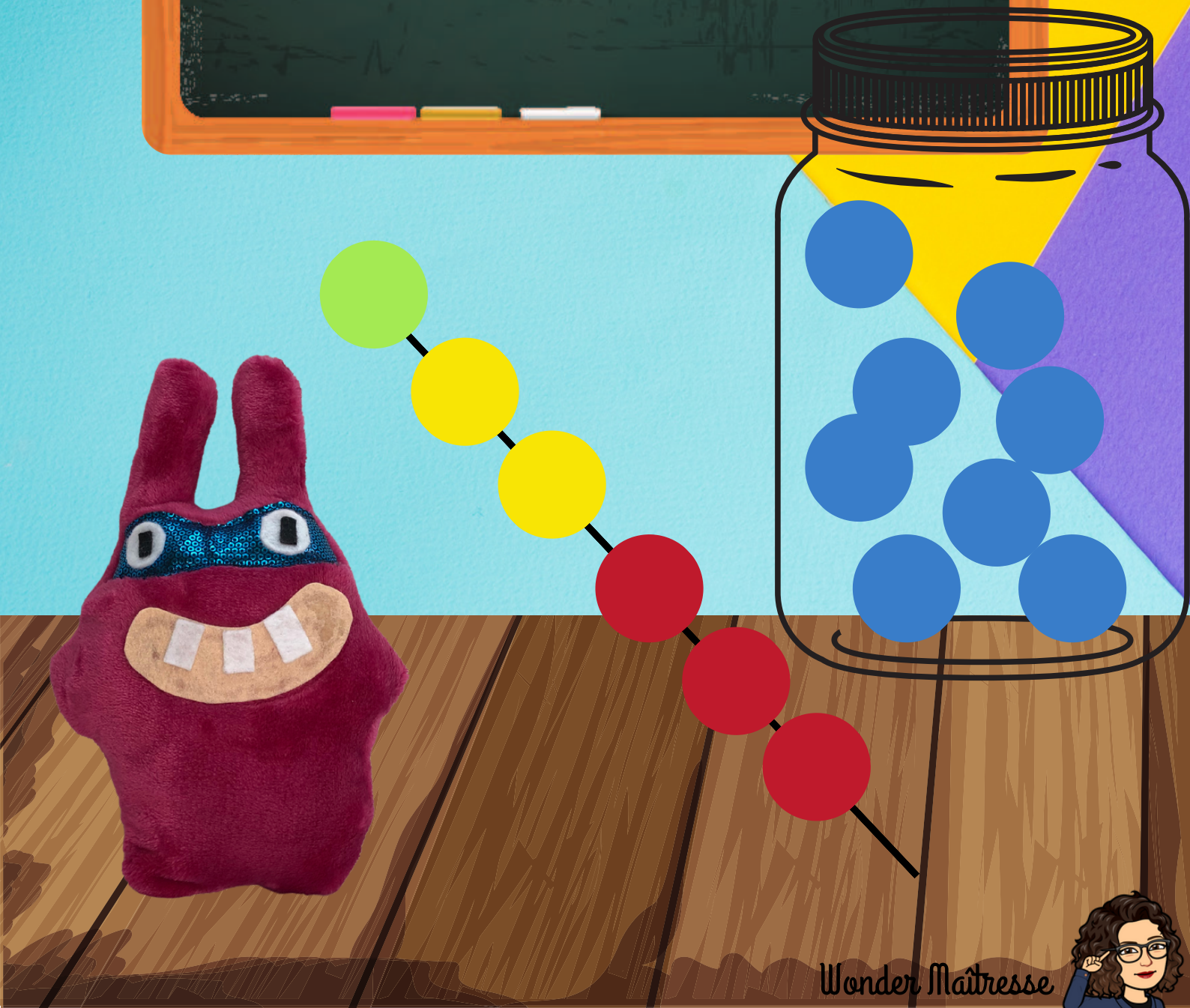

Super Lapin fait un collier, combien de perles bleues va-t-il devoir prendre?

Wonder Maîtresse

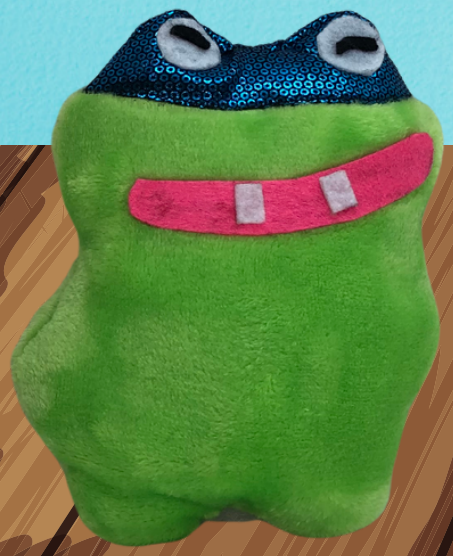

Super Grenouille cherche les chiffres manquants...

? 5 ? ? 9

Wonder Maîtresse

Qui gagne la bataille?

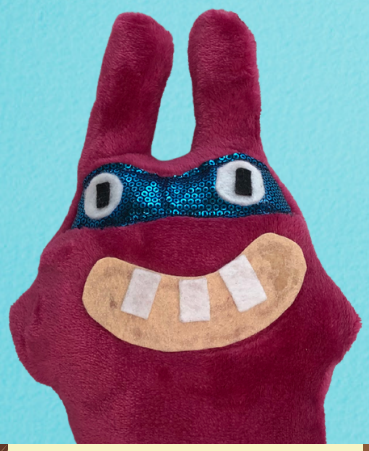

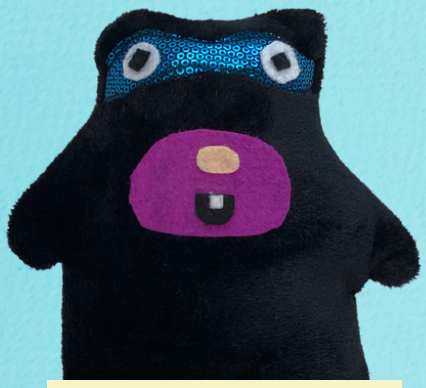

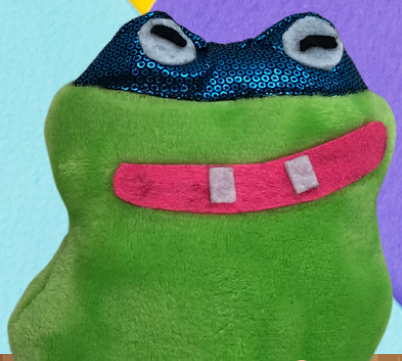

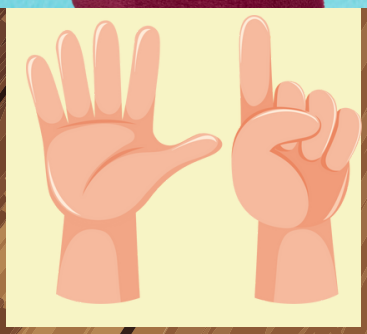

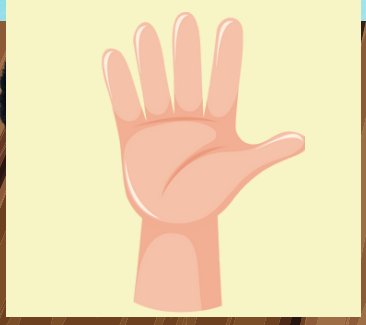

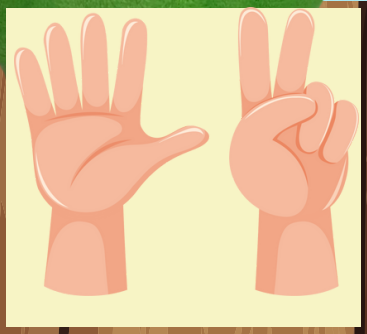

Wonder Maîtresse

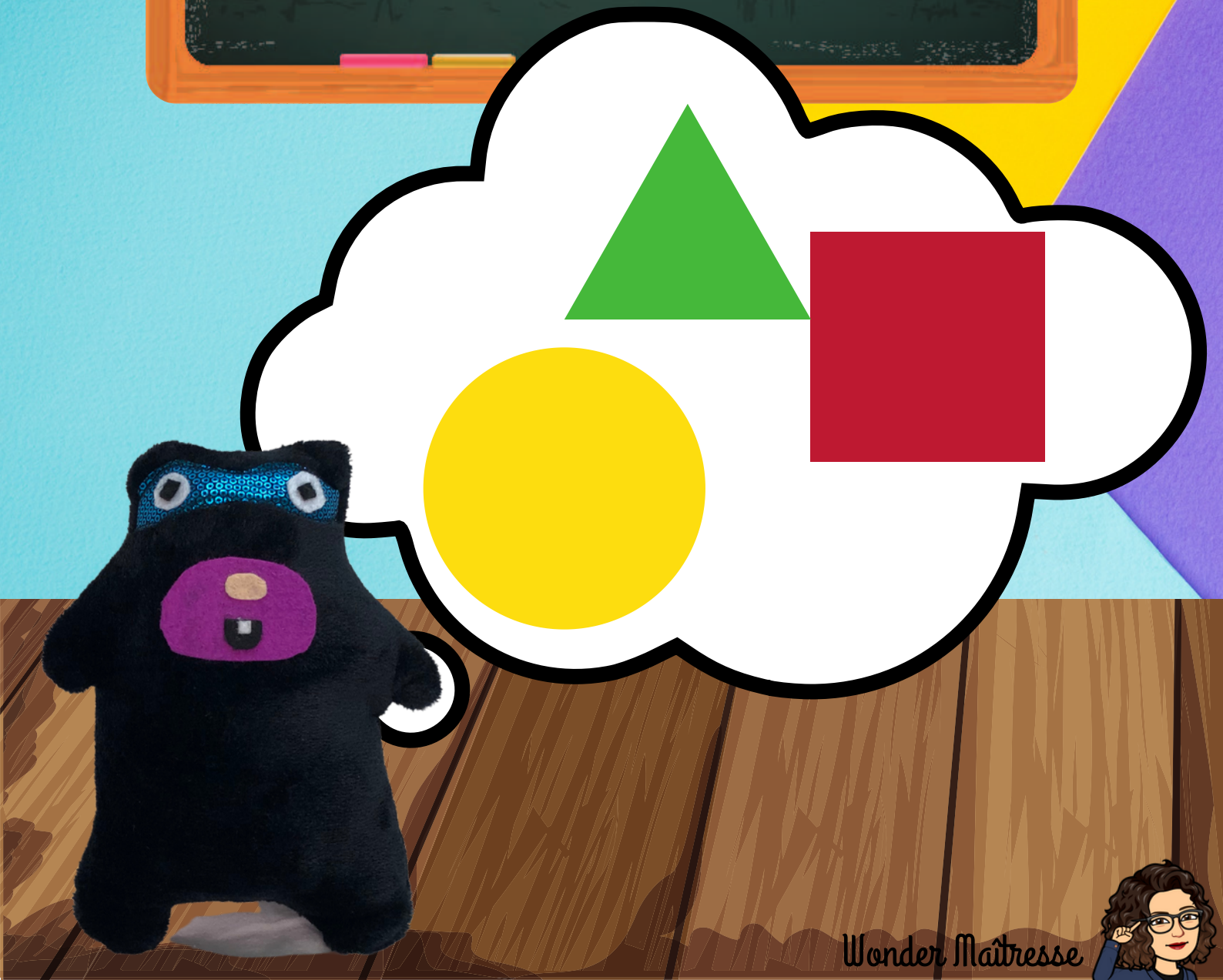

Super Ours pense à une forme géométrique qui a 3 sommets (pics/pointes)?

Wonder Maîtresse

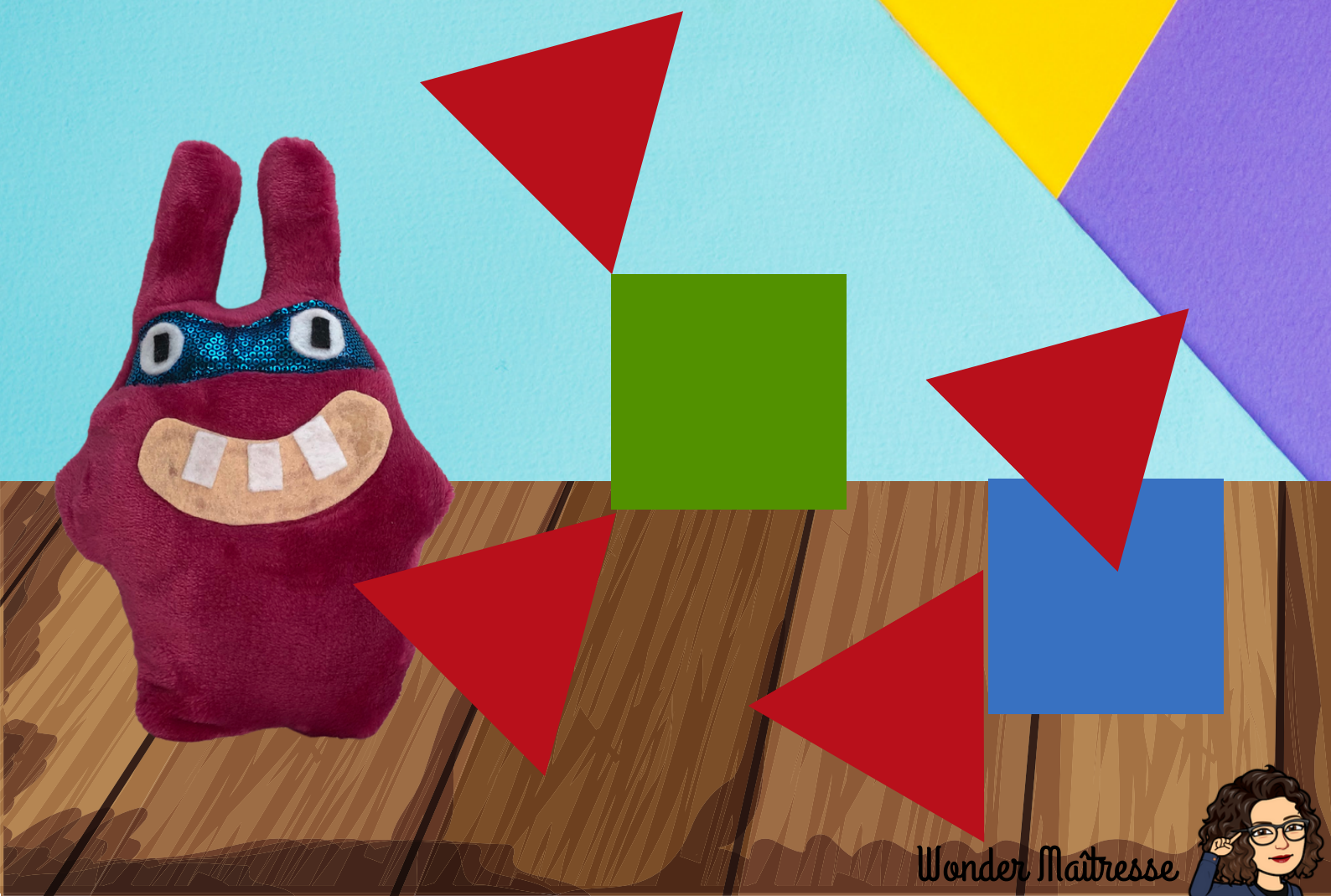

Super Lapin doit réaliser une construction avec des formes qui se touchent par les sommets, quelle est la bonne?

Wonder Maîtresse

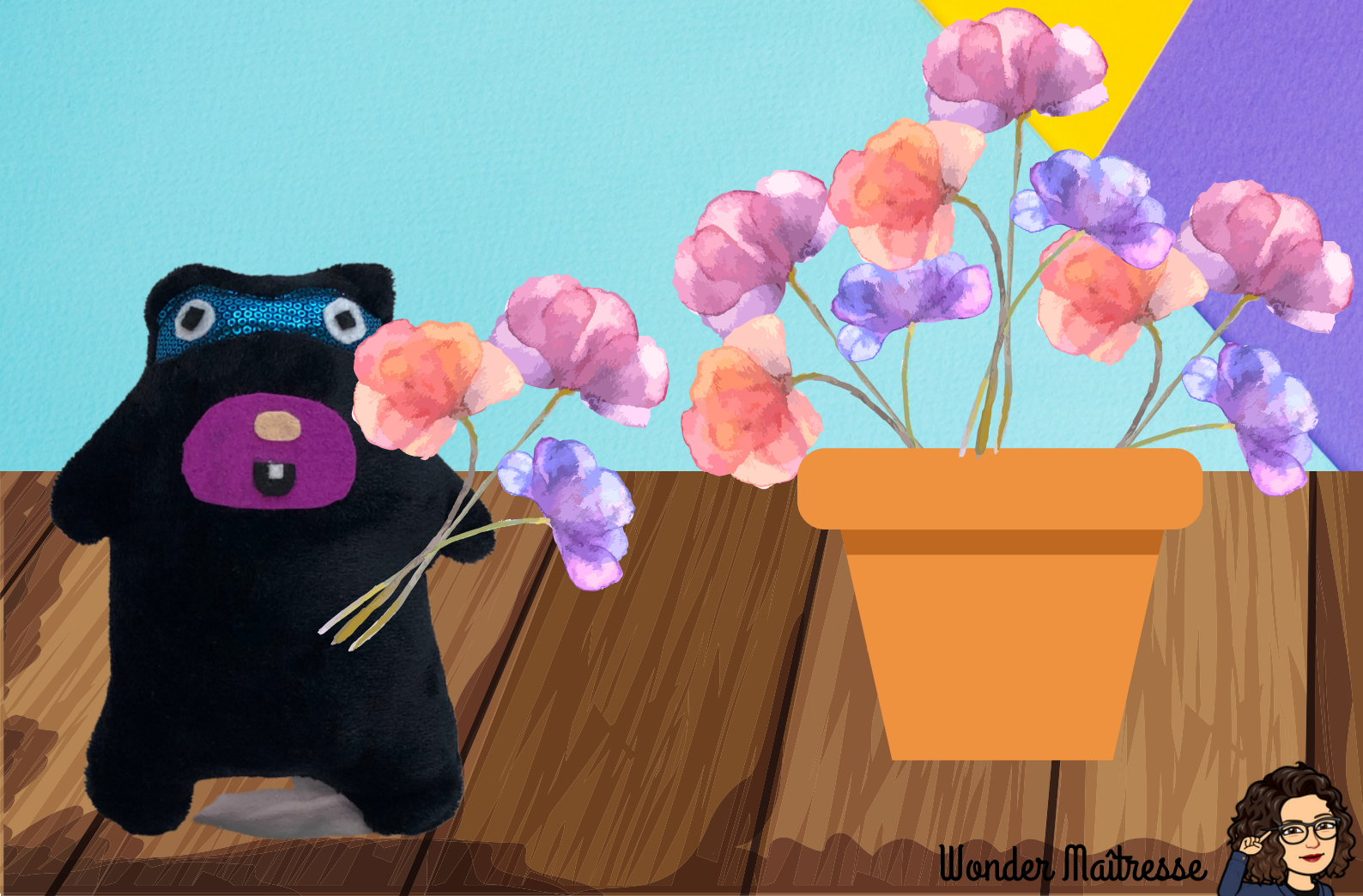

Super Ours veut offrir à sa nounou un bouquet de 7 fleurs, combien doit-il encore en cueillir?

Wonder Maîtresse

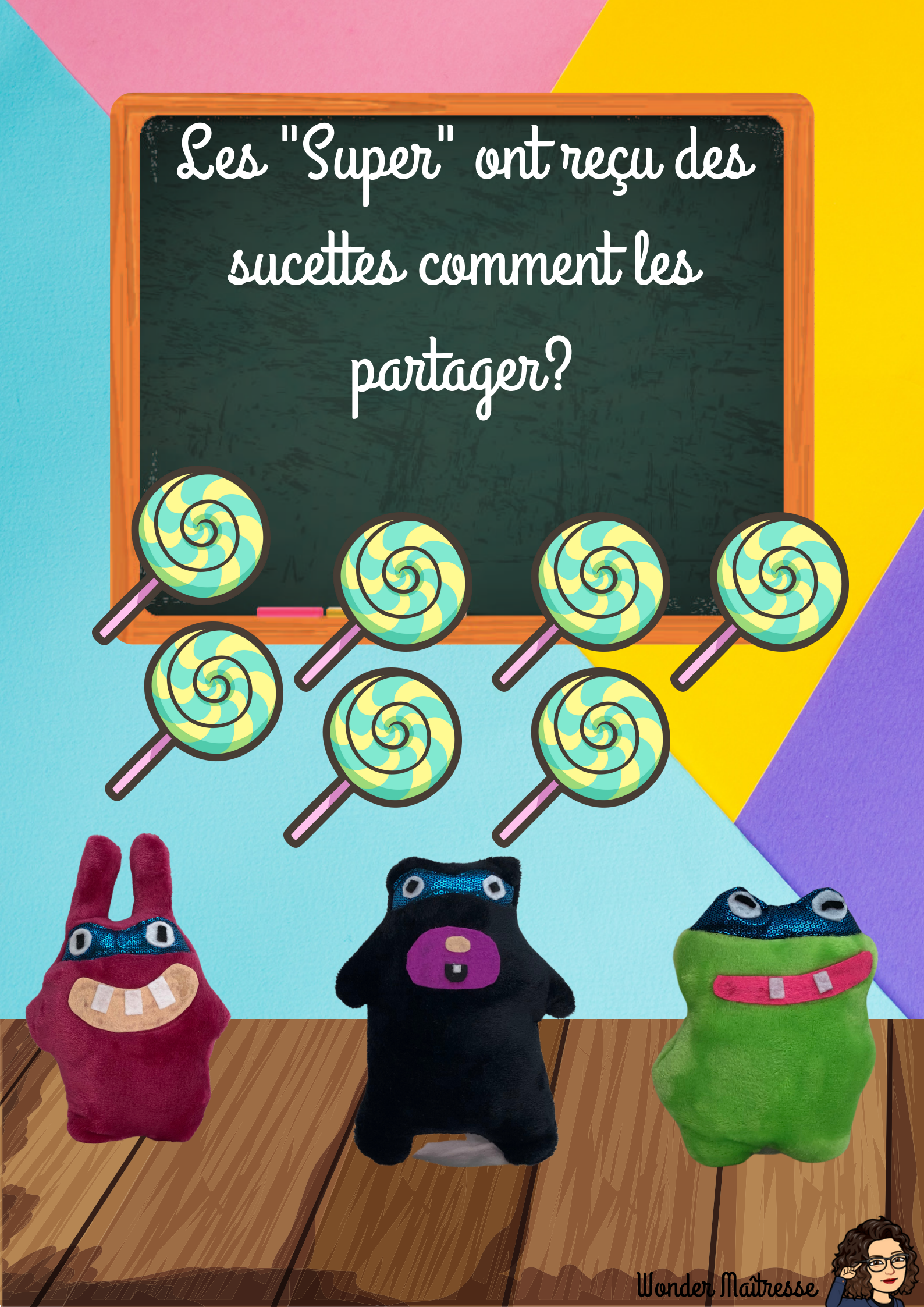

Les "Super" ont reçu des sucettes comment les partager?

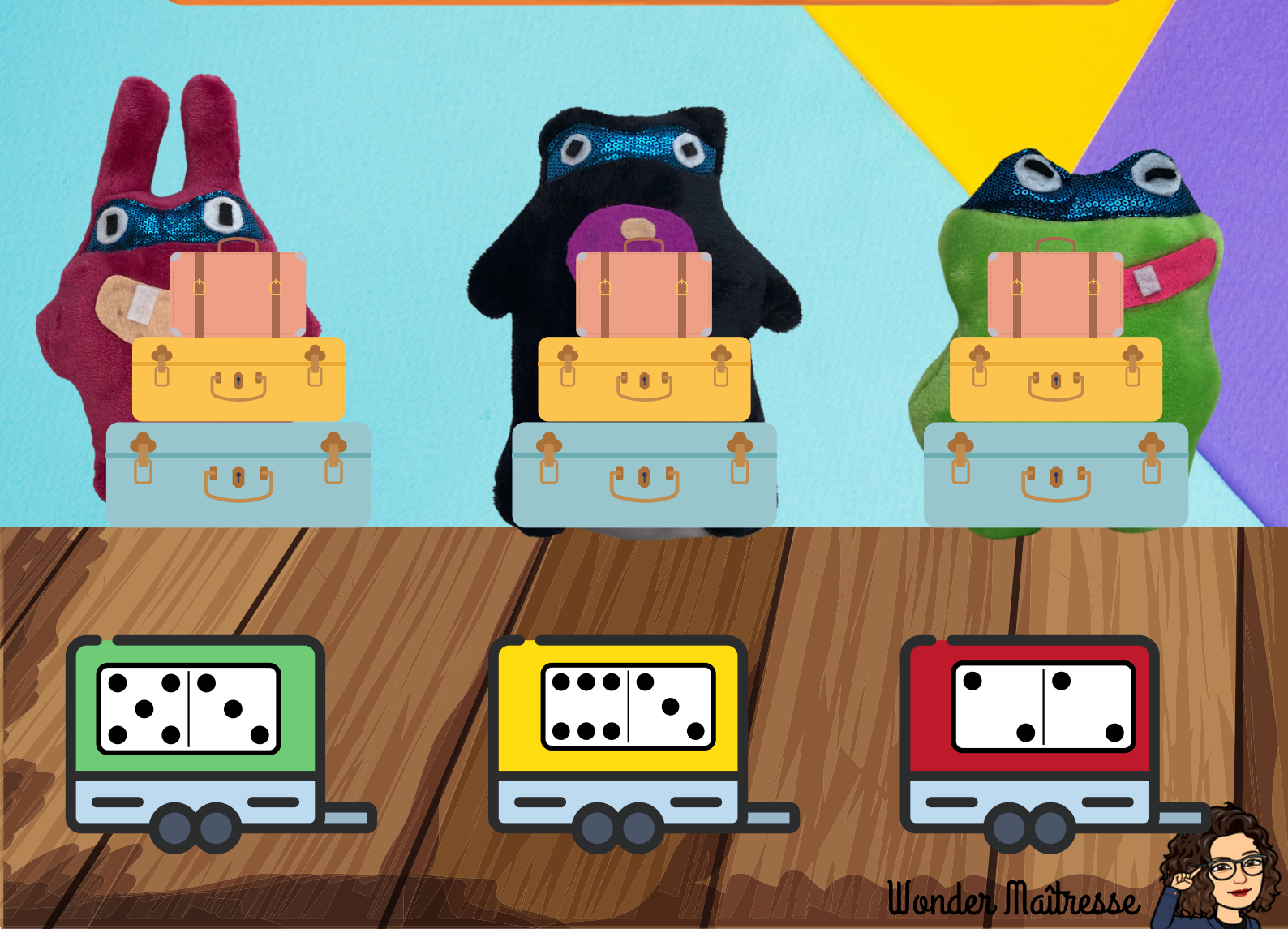

Les "Super" partent en vacances, ils ont chacun 3 valises, quelle remorque prendre?

Wonder Maîtresse

Bonne vacances!

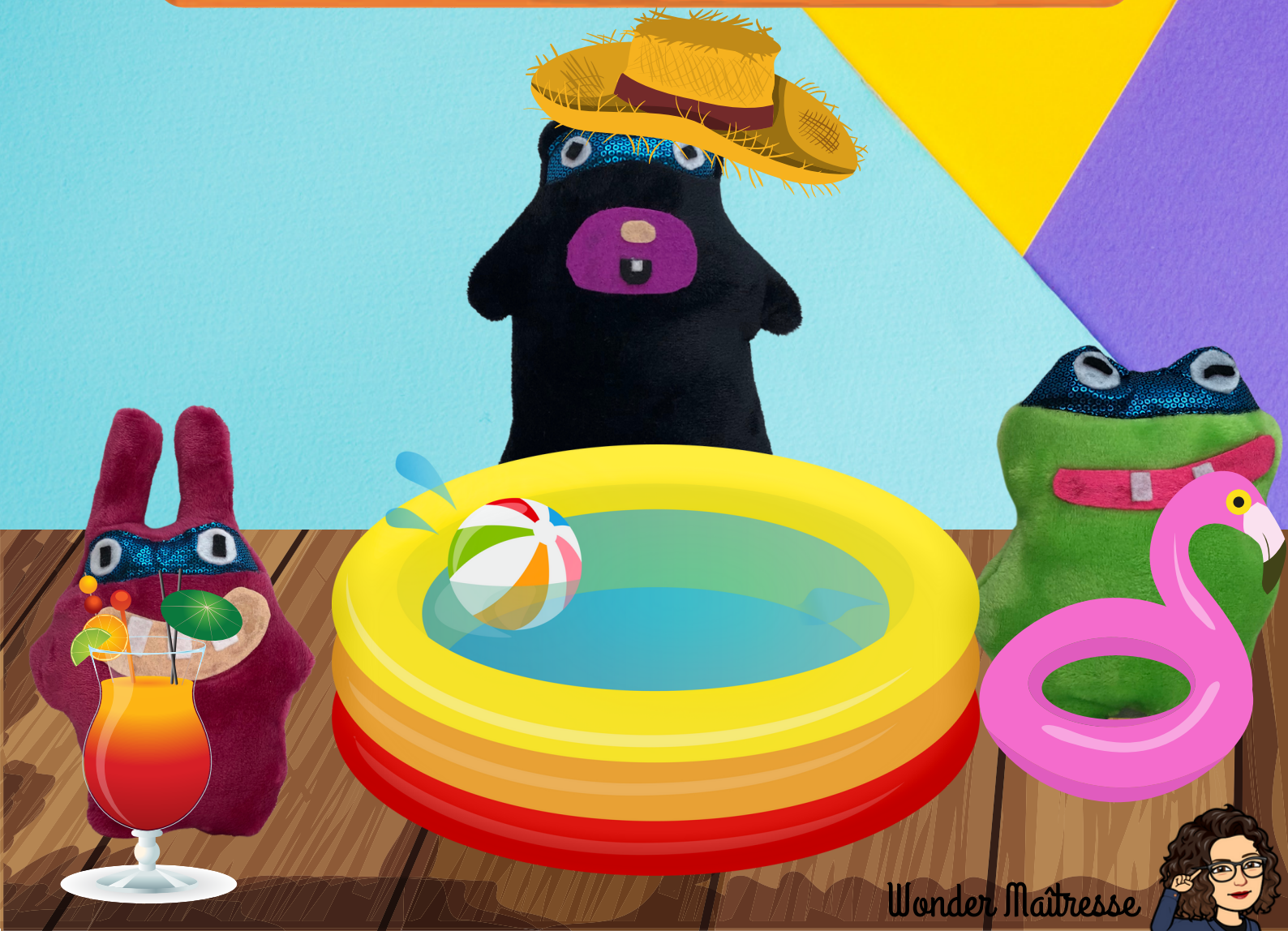

Wonder Maîtresse